¿Qué es un triángulo?

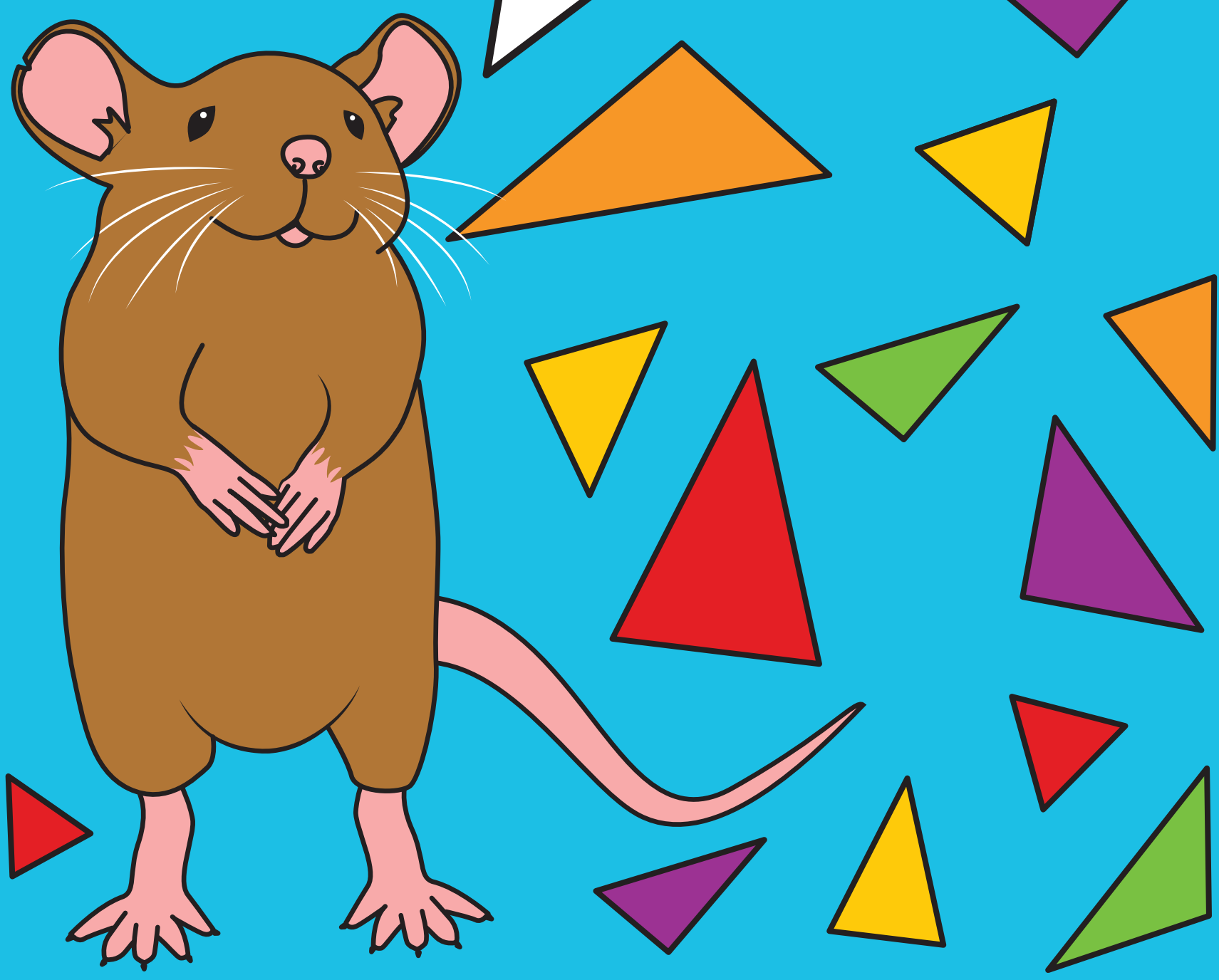

Escrito por Allyn Fisher
Arte por Amber Cooper, Dixie McCartney y personal de producción de MLC

¿Qué es un triángulo?

Escrito por Allyn Fisher
Arte por Amber Cooper, Dixie McCartney y personal de producción de MLC

The Math Learning Center, PO Box 12929, Salem, Oregon 97309
(800) 575-8130 • www.mathlearningcenter.org

© 2018 por The Math Learning Center
Todos los derechos reservados.
Impreso en los Estados Unidos de América.

Primera edición 2018

The Math Learning Center es una organización no lucrativa que sirve a la comunidad educativa. Nuestra misión es inspirar y permitir a las personas que descubran y desarrollen su confianza y habilidad matemática. Ofrecemos desarrollo profesional, plan de estudios, recursos y materiales innovadores y basados en estándares para respaldar el aprendizaje y la enseñanza. Para obtener más información, visítenos en www.mathlearningcenter.org.

¿Qué es un triángulo?

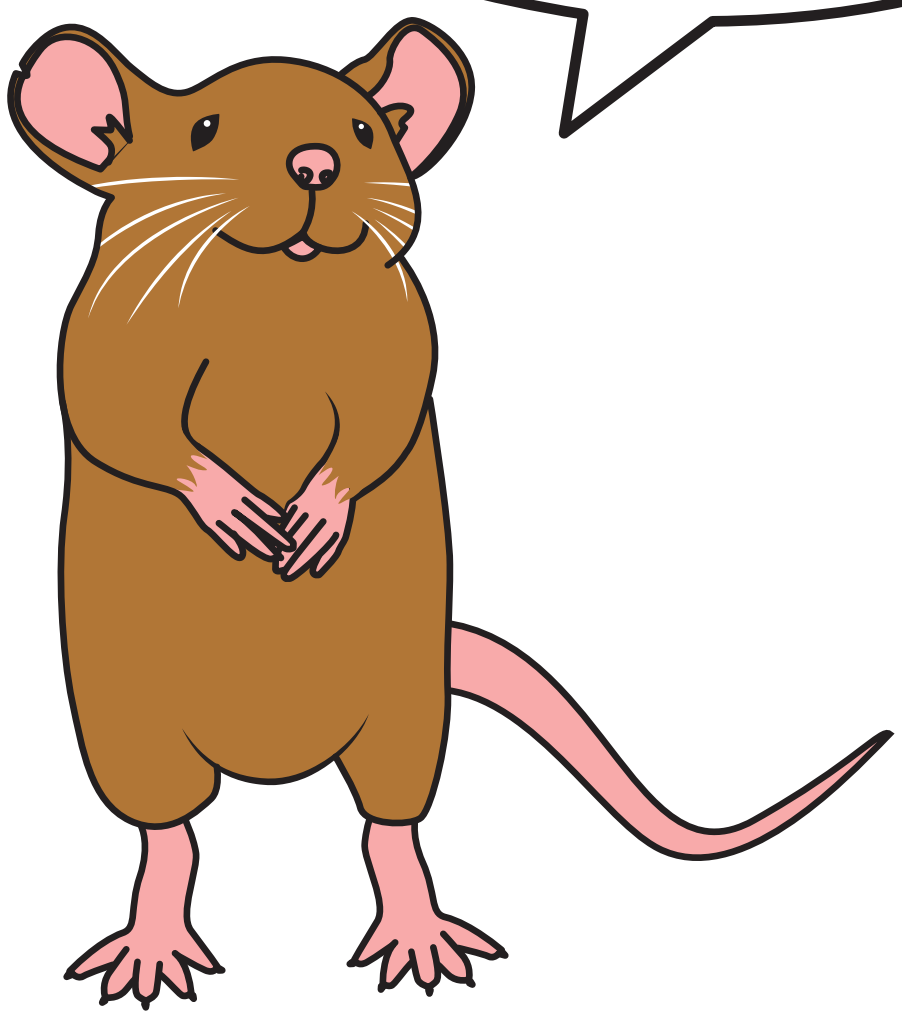

Escrito por Allyn Fisher
Arte por Amber Cooper, Dixie McCartney, y personal de producción de MLC

Un triángulo es una figura con 3 lados rectos...

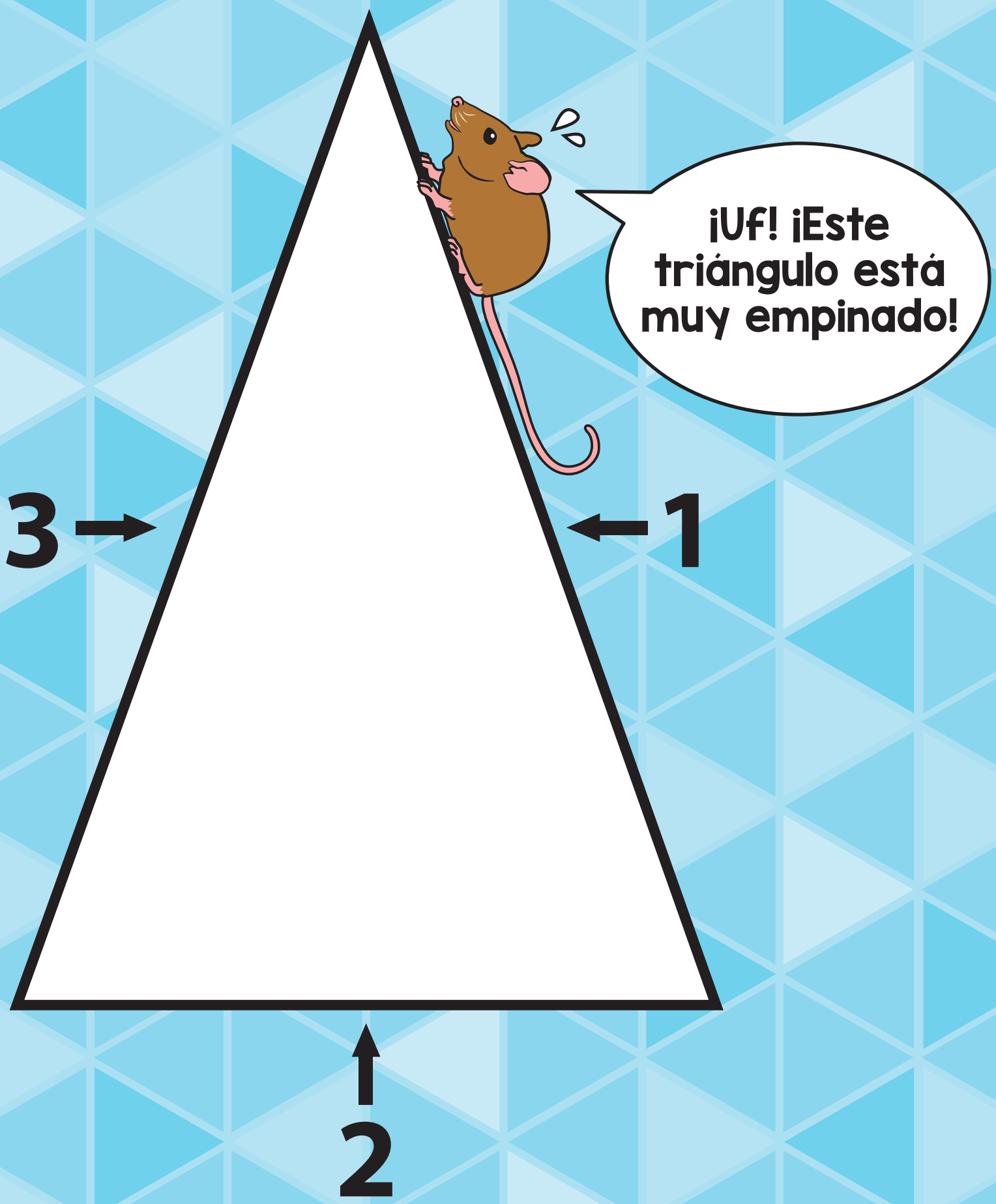

y 3 esquinas.

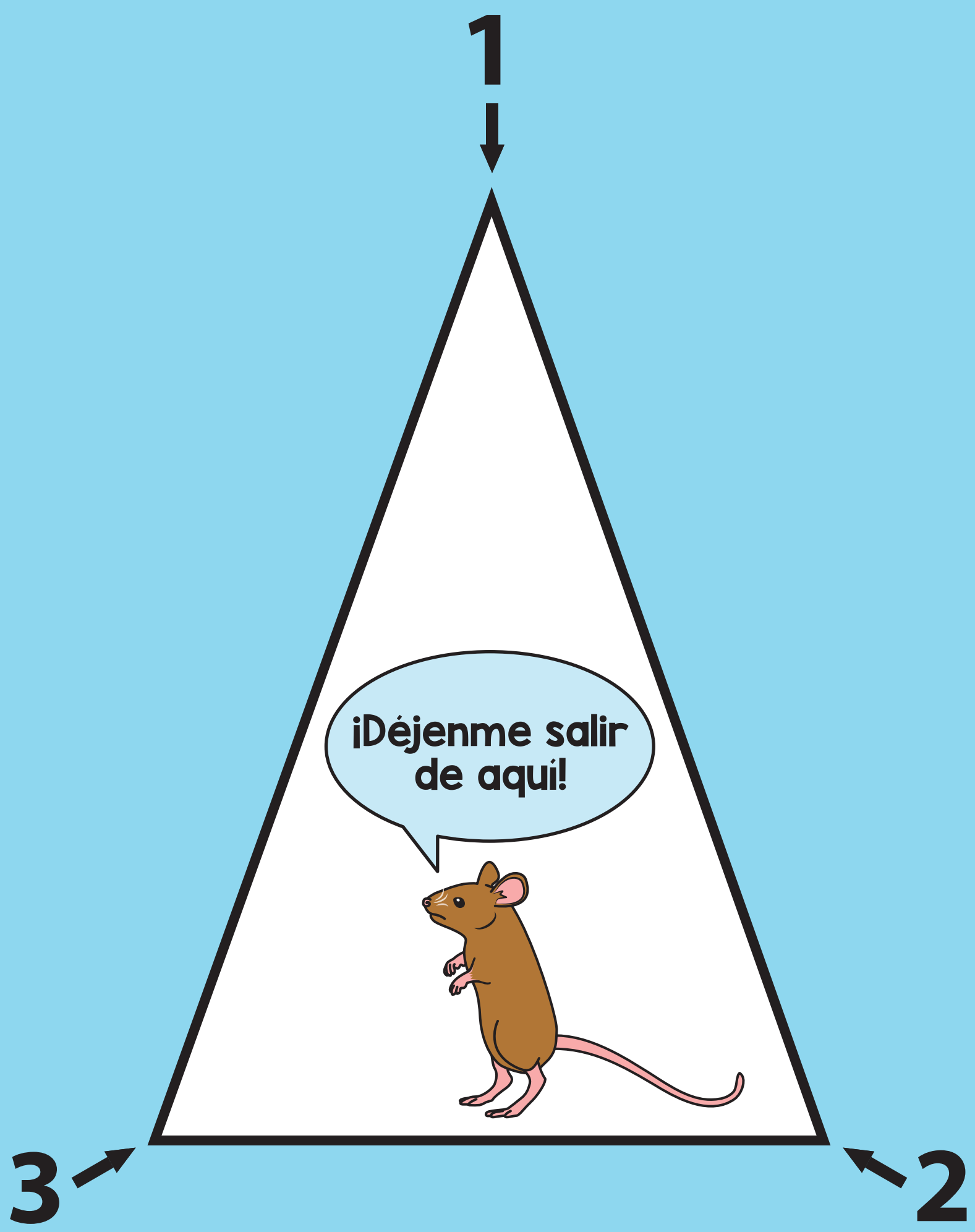

Esta señal de tránsito tiene la forma de un triángulo.

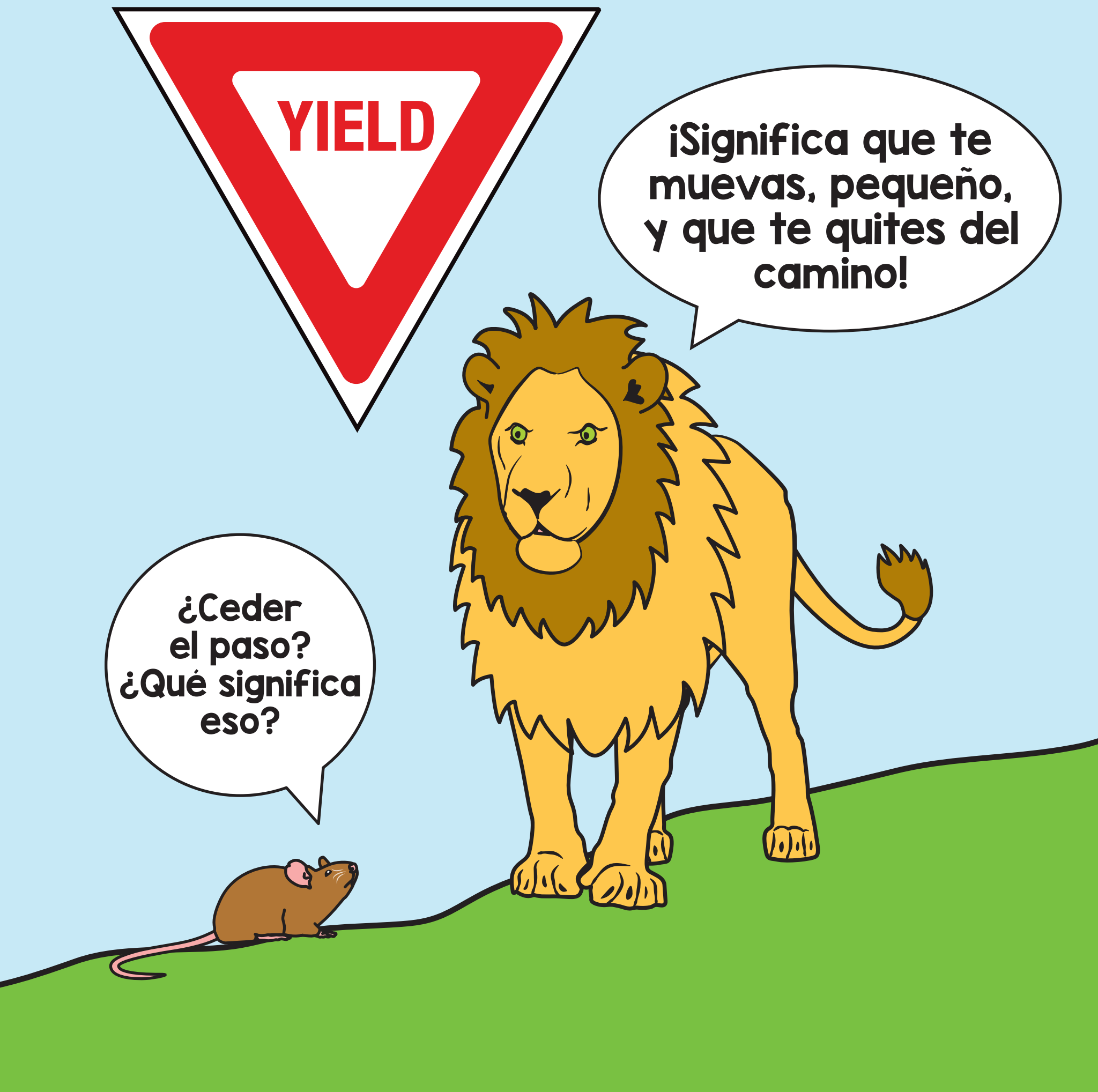

Esta parte de la vela en un barco tiene la forma de un triángulo.

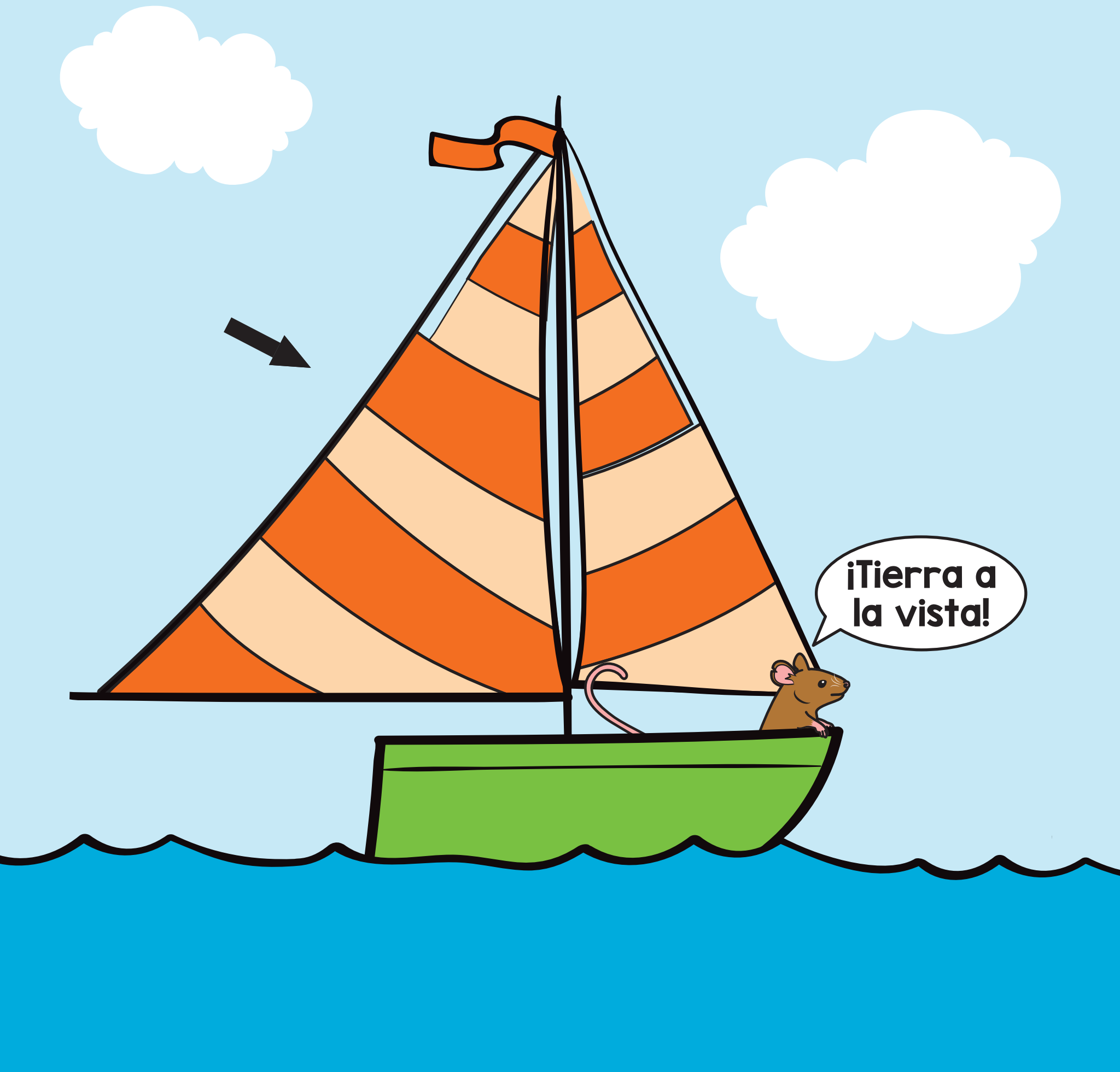

Si cortas un pedazo de queso a la mitad, obtienes dos triángulos, uno para ti y uno para un amigo.

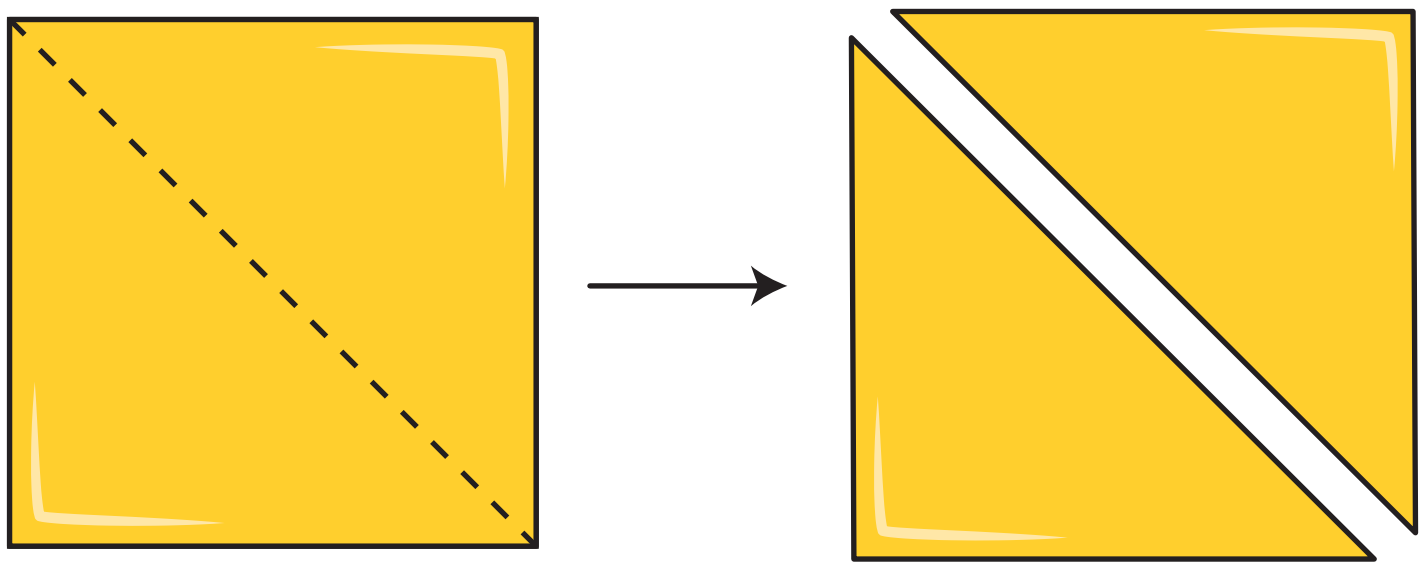

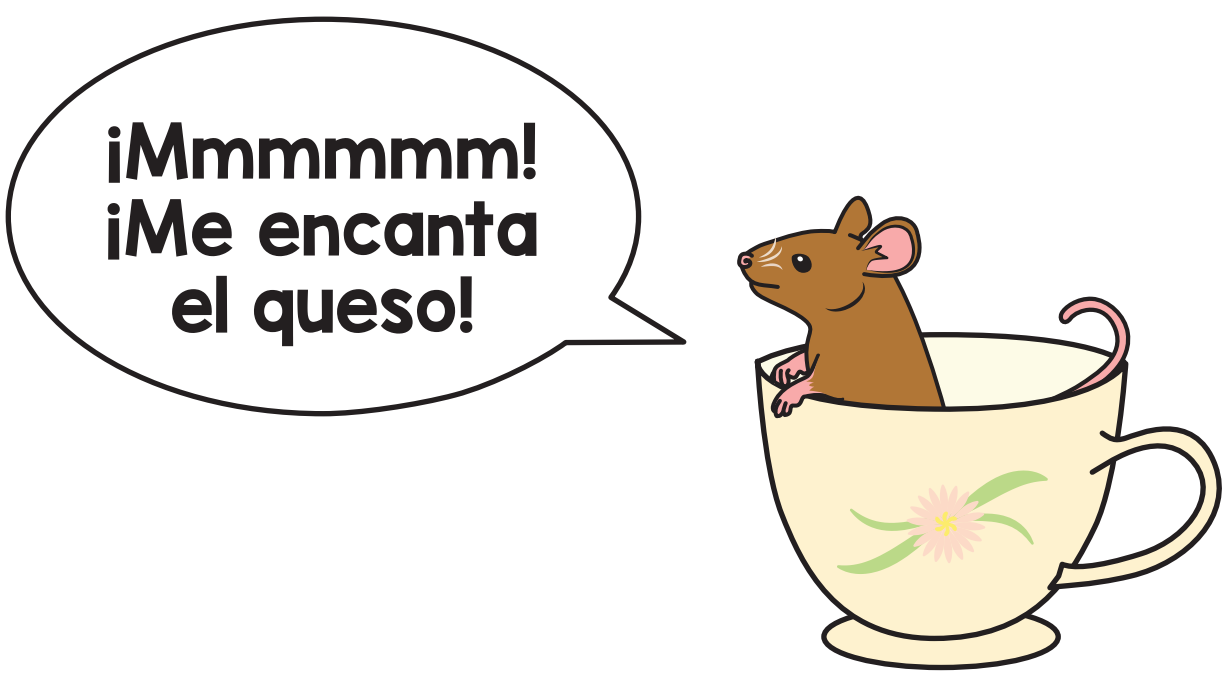

Los triángulos pueden ser grandes.

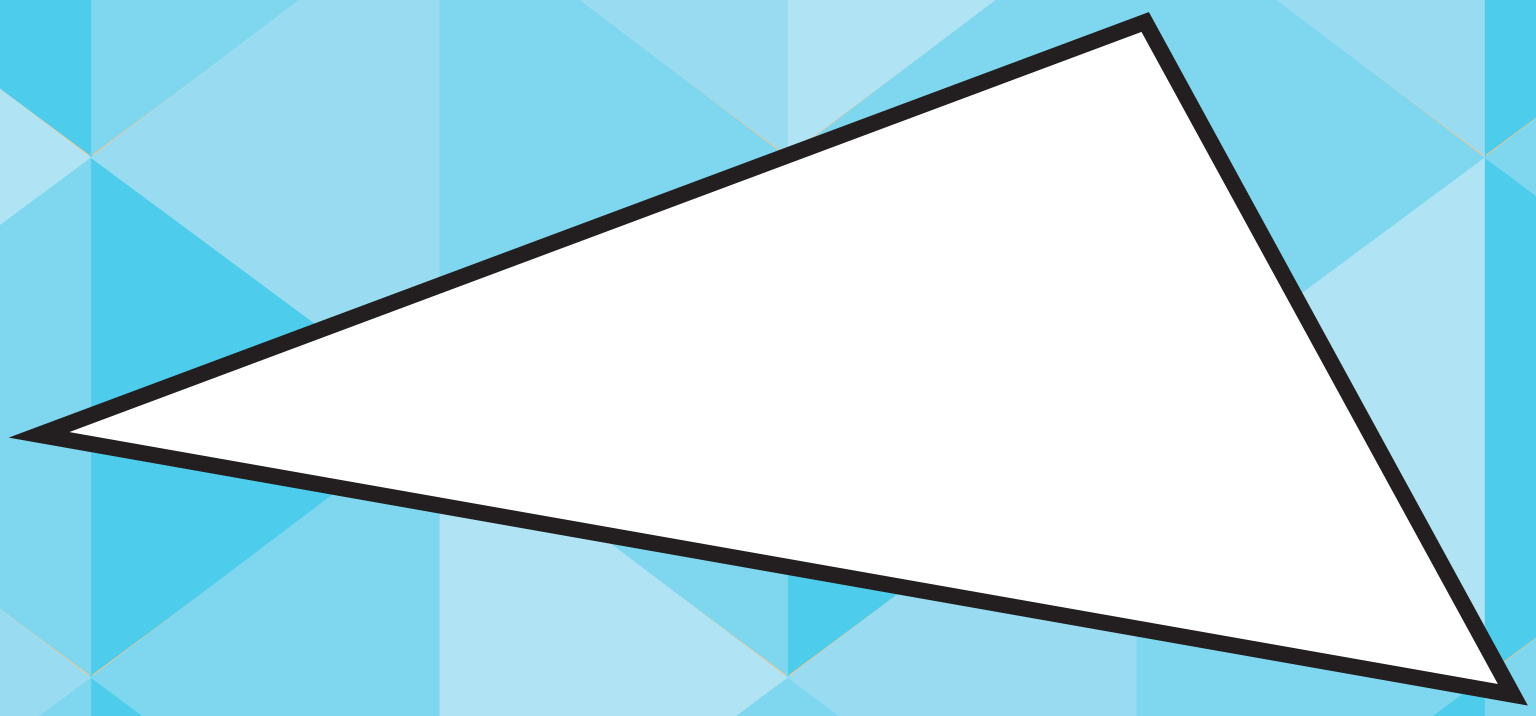

Los triángulos pueden ser pequeños.

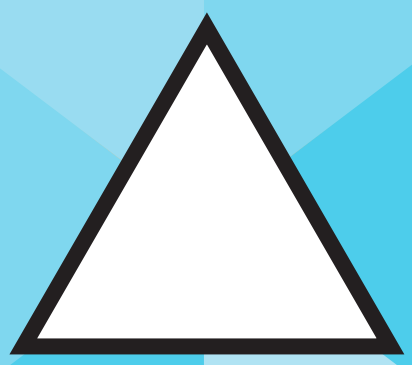

Los triángulos pueden ser de cualquier color.

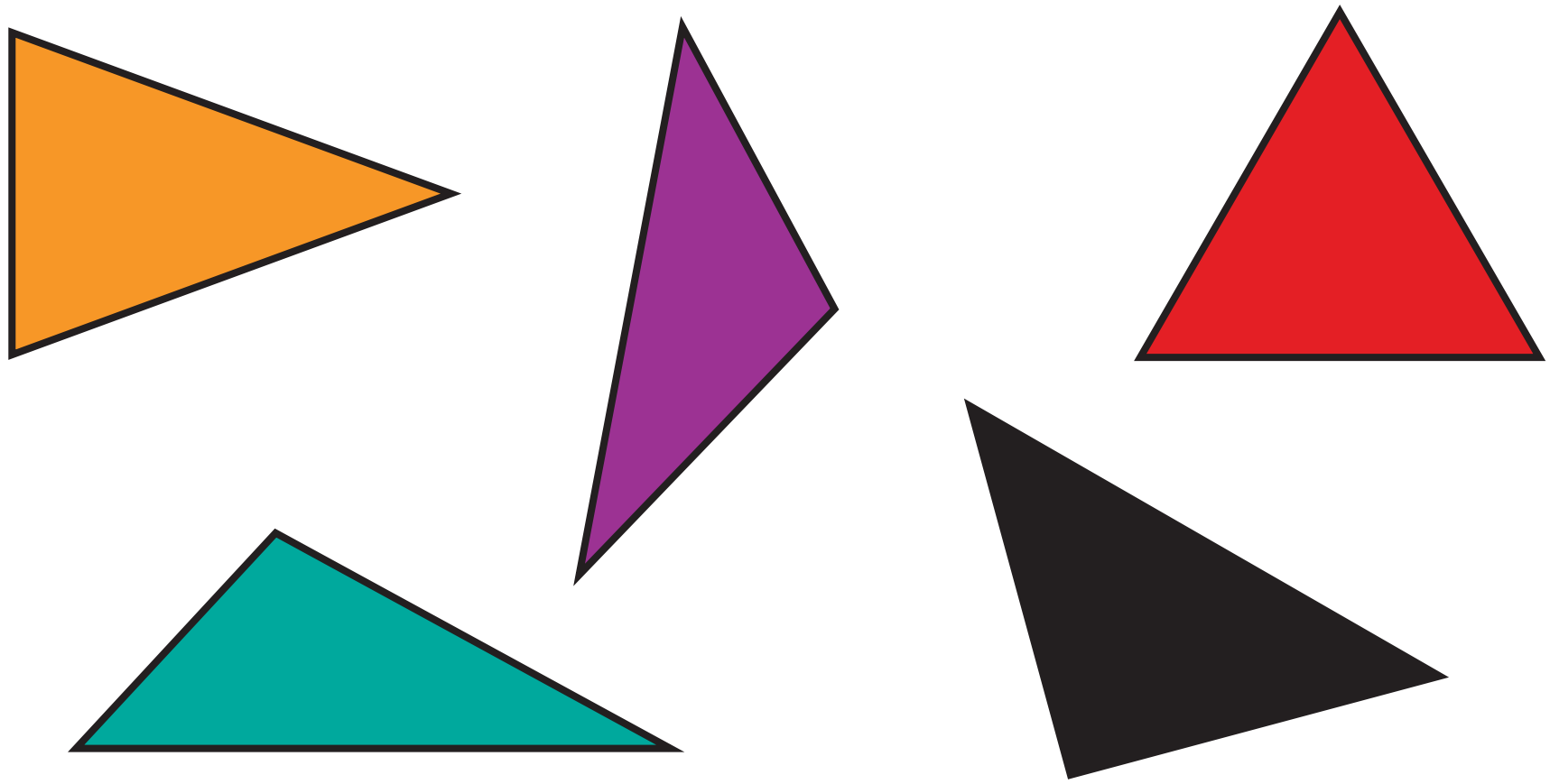

Un triángulo se puede sentar en su lado o en su esquina.

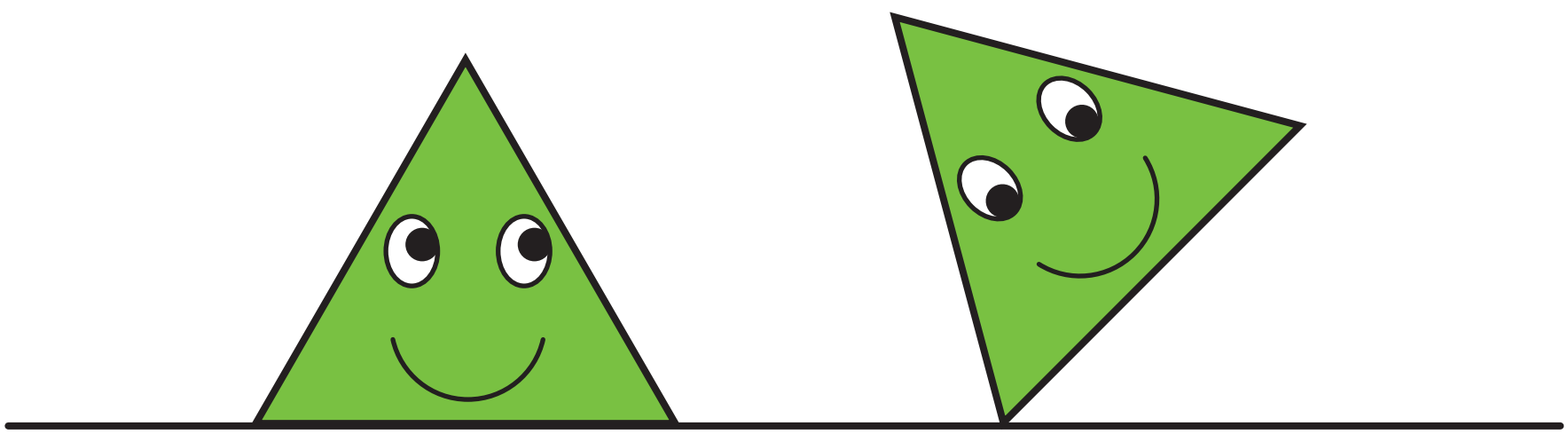

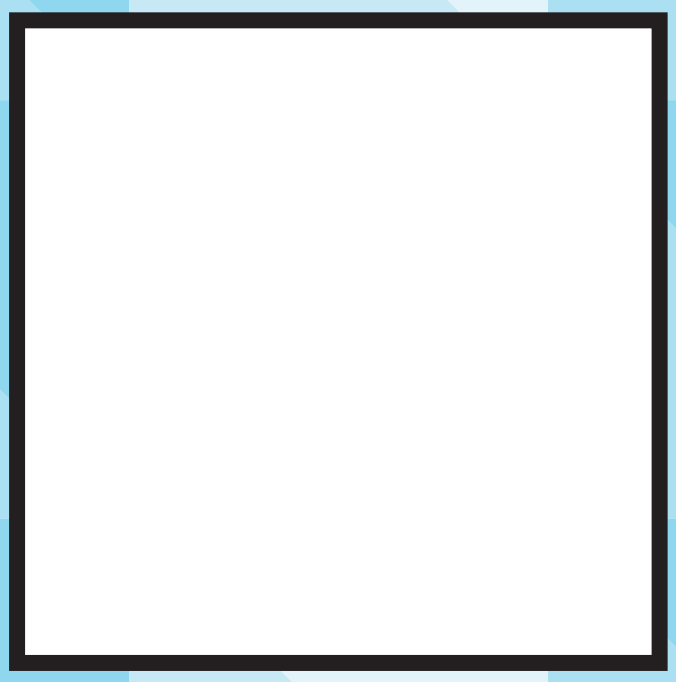

¿Es este un triángulo?
¿Cómo lo sabes?

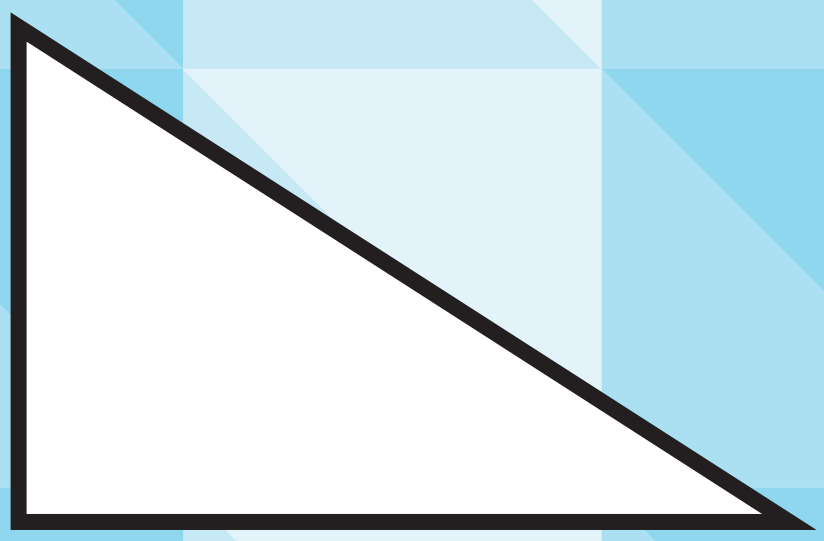

¿Es este un triángulo?
¿Cómo lo sabes?

¿Dónde están los triángulos?

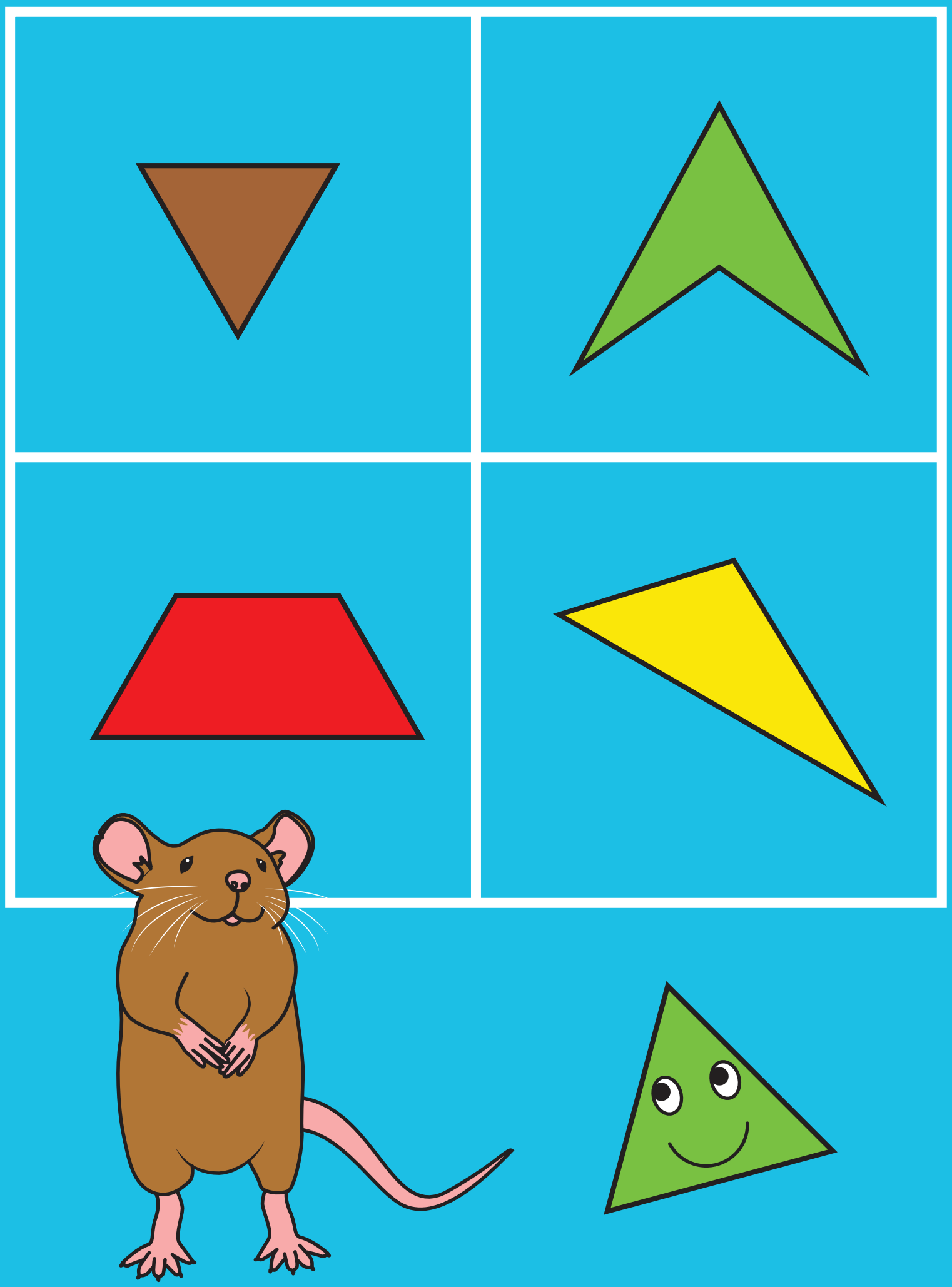

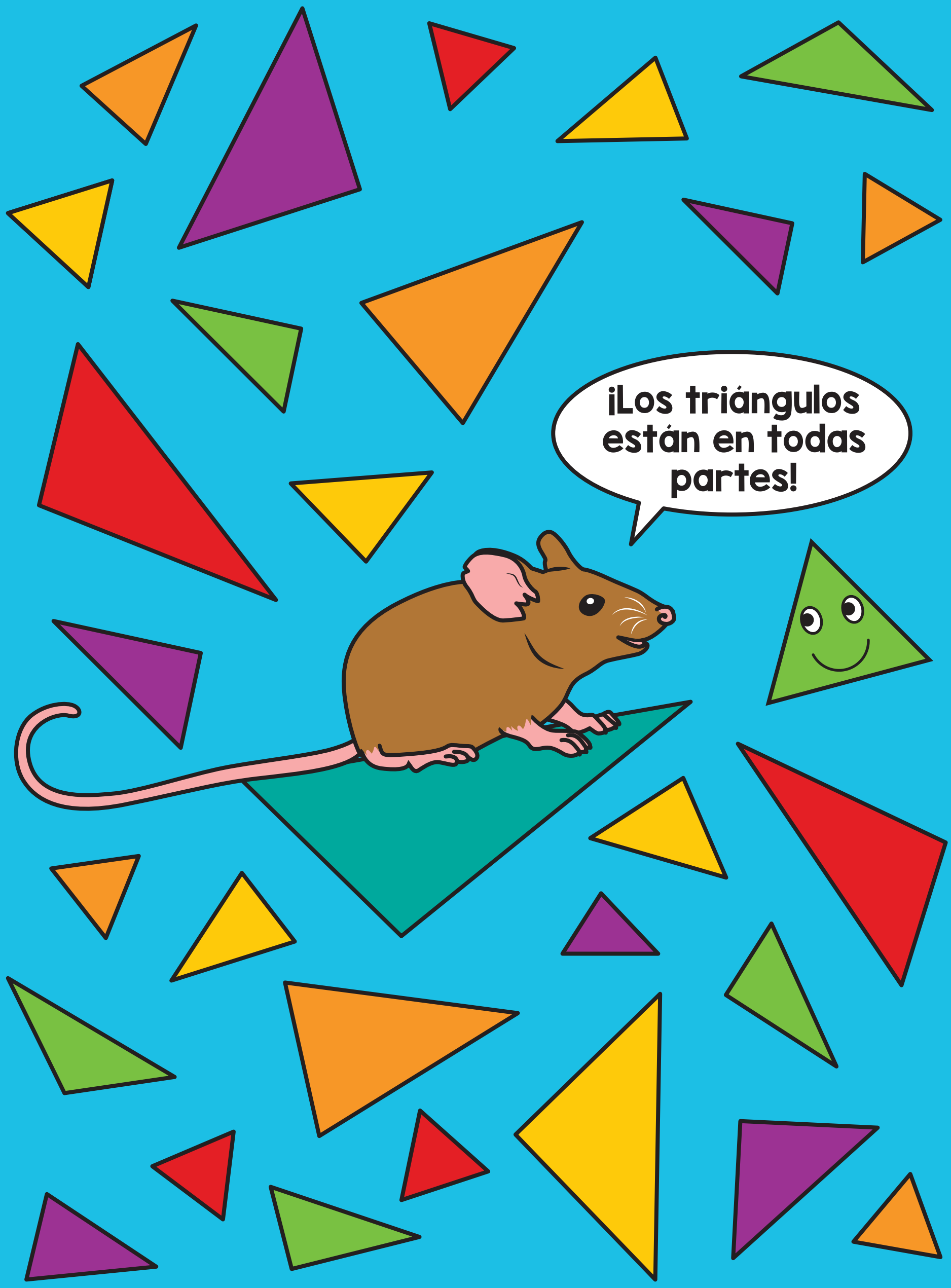
¡Los triángulos están en todas partes!

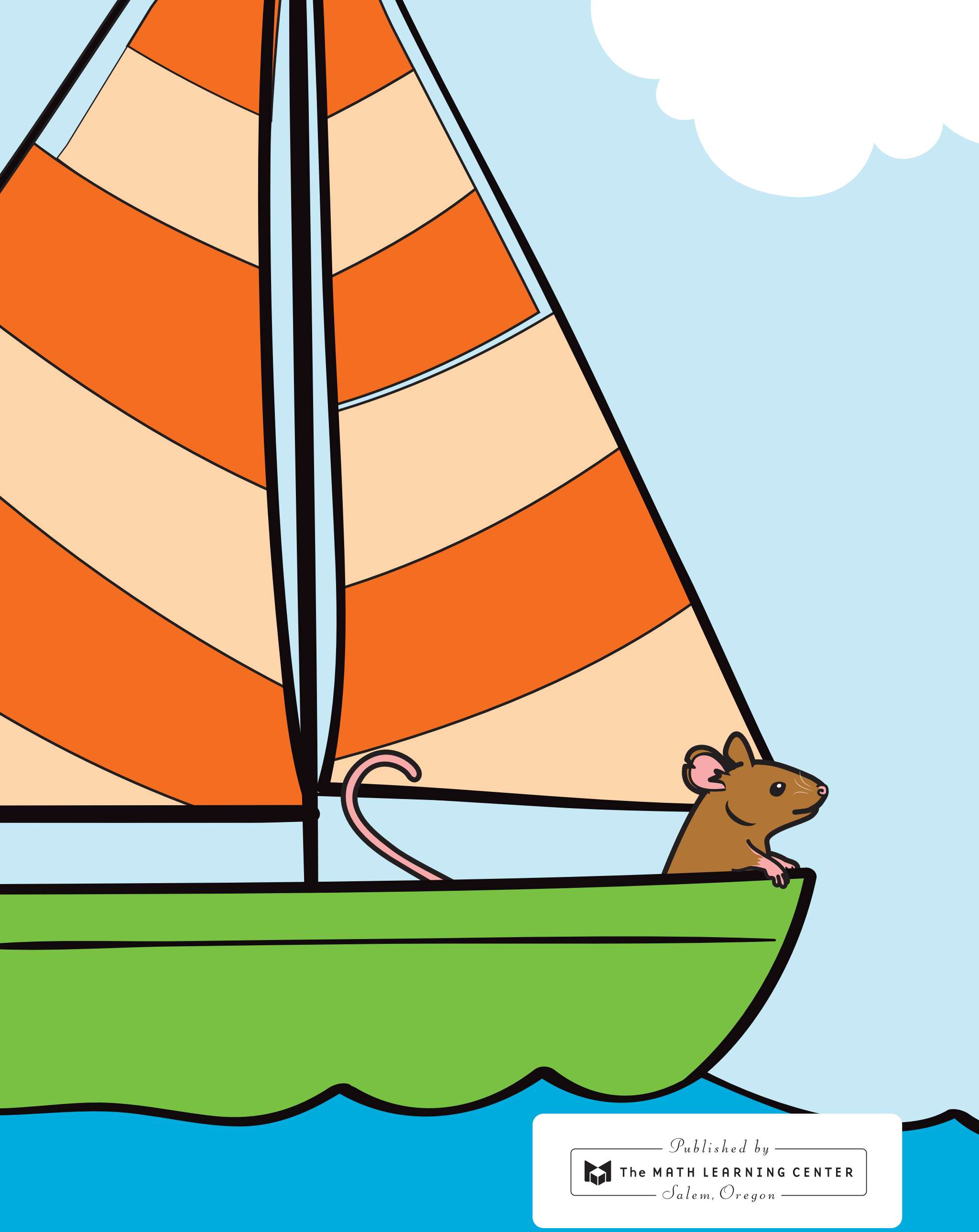

Published by
The MATH LEARNING CENTER
Salem, Oregon