¿Qué es un rectángulo?

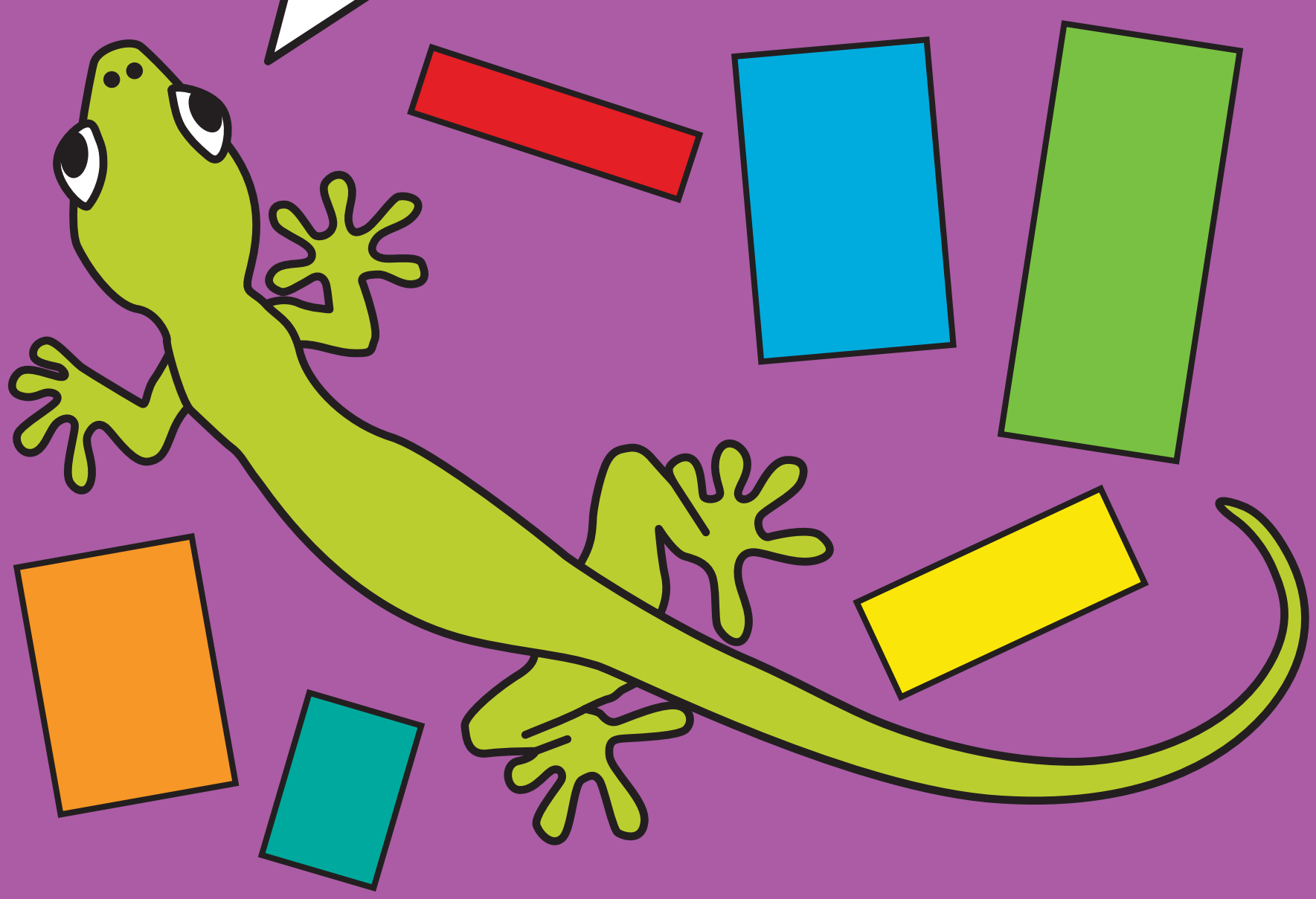

Escrito por Allyn Fisher

Arte por Amber Cooper, Dixie McCartney y personal de producción de MLC

¿Qué es un rectángulo?

Escrito por Allyn Fisher
Arte por Amber Cooper, Dixie McCartney y personal de producción de MLC

The Math Learning Center, PO Box 12929, Salem, Oregon 97309
(800) 575-8130 • www.mathlearningcenter.org

© 2018 por The Math Learning Center
Todos los derechos reservados.
Impreso en los Estados Unidos de América.

Primera edición 2018

The Math Learning Center es una organización no lucrativa que sirve a la comunidad educativa. Nuestra misión es inspirar y permitir a las personas que descubran y desarrollen su confianza y habilidad matemática. Ofrecemos desarrollo profesional, plan de estudios, recursos y materiales innovadores y basados en estándares para respaldar el aprendizaje y la enseñanza. Para obtener más información, visítenos en www.mathlearningcenter.org.

¿Qué es un rectángulo?

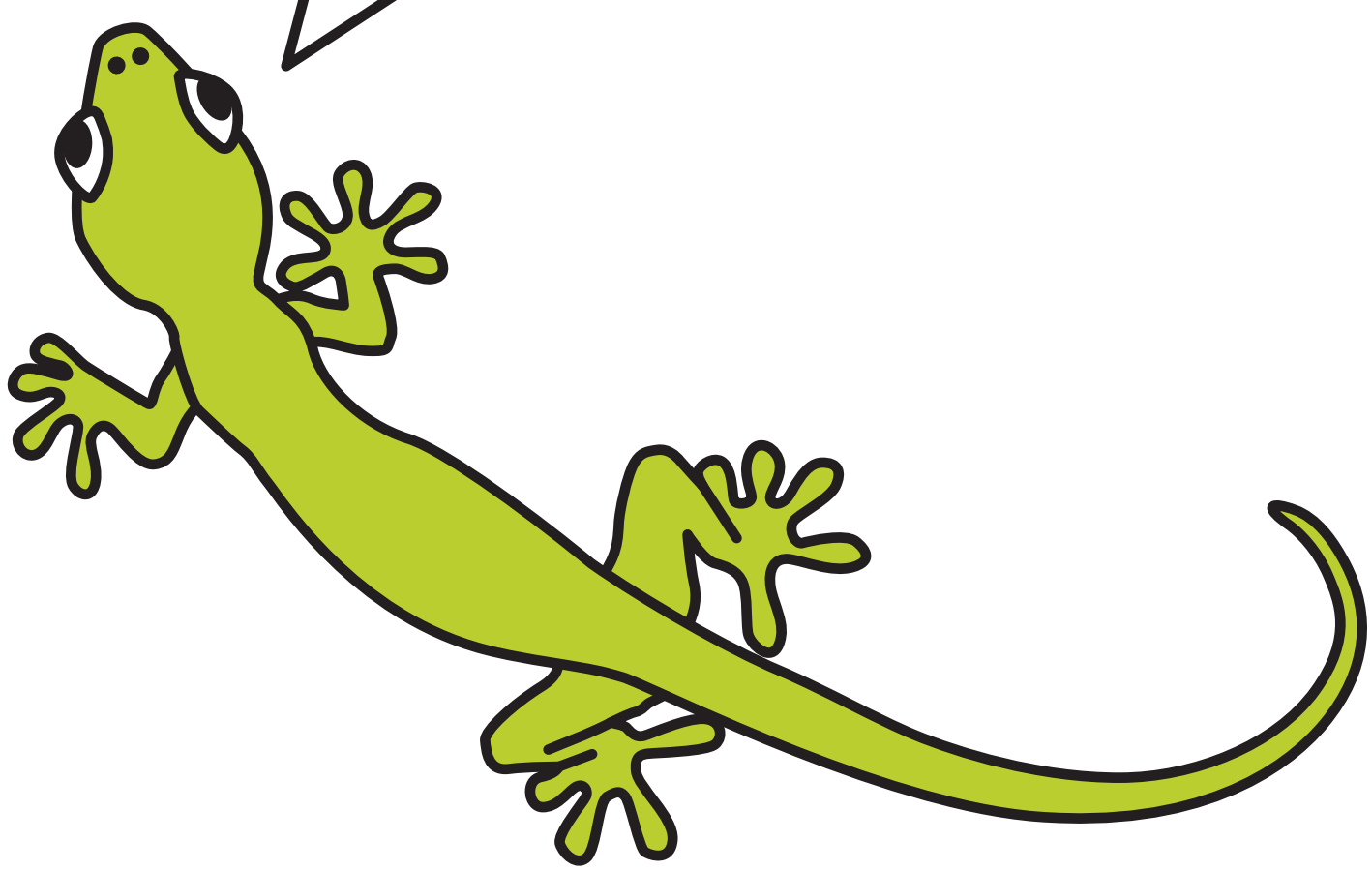

Escrito por Allyn Fisher

Arte por Amber Cooper, Dixie McCartney y personal de producción de MLC

Un rectángulo es una figura con 4 lados rectos...

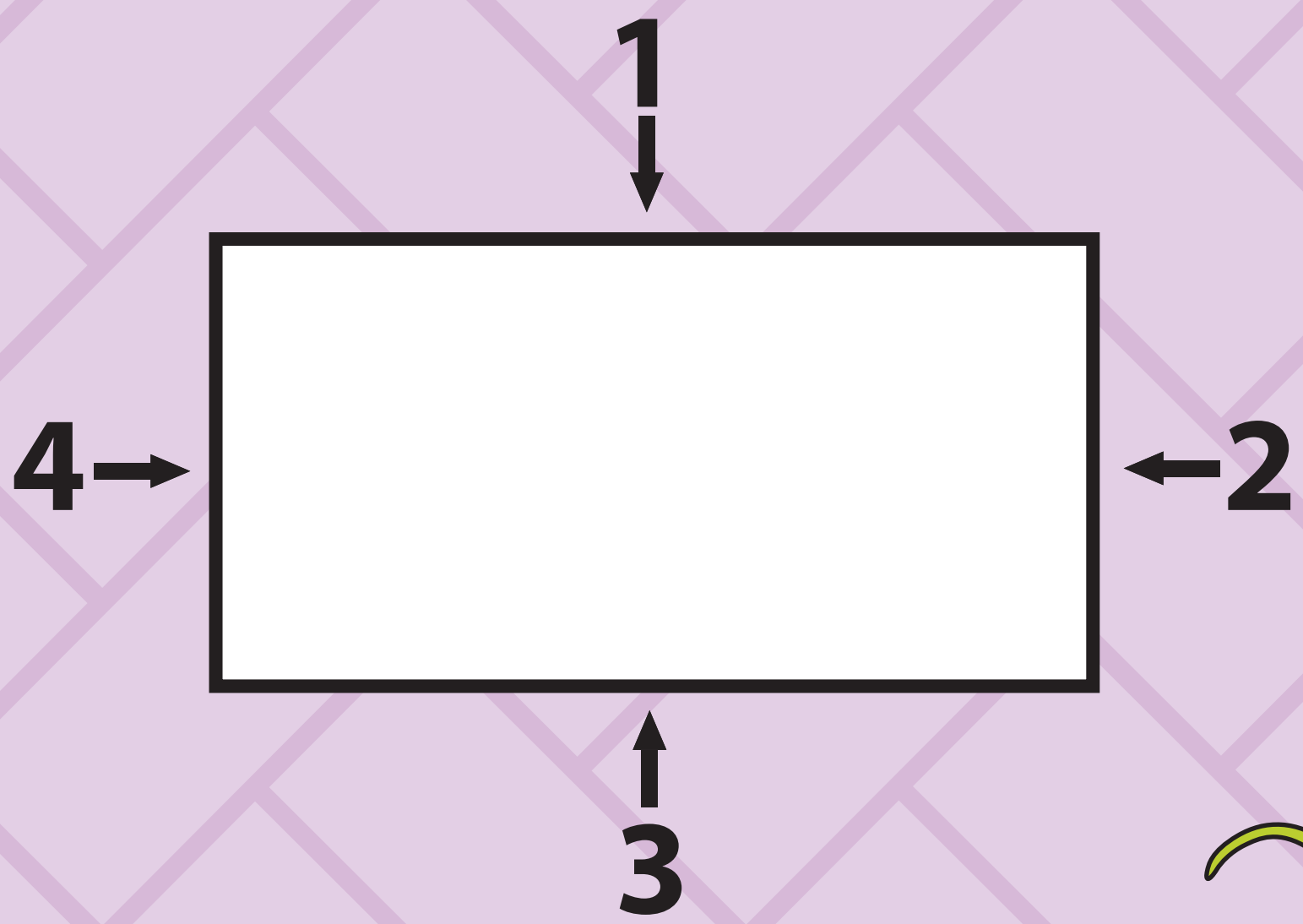

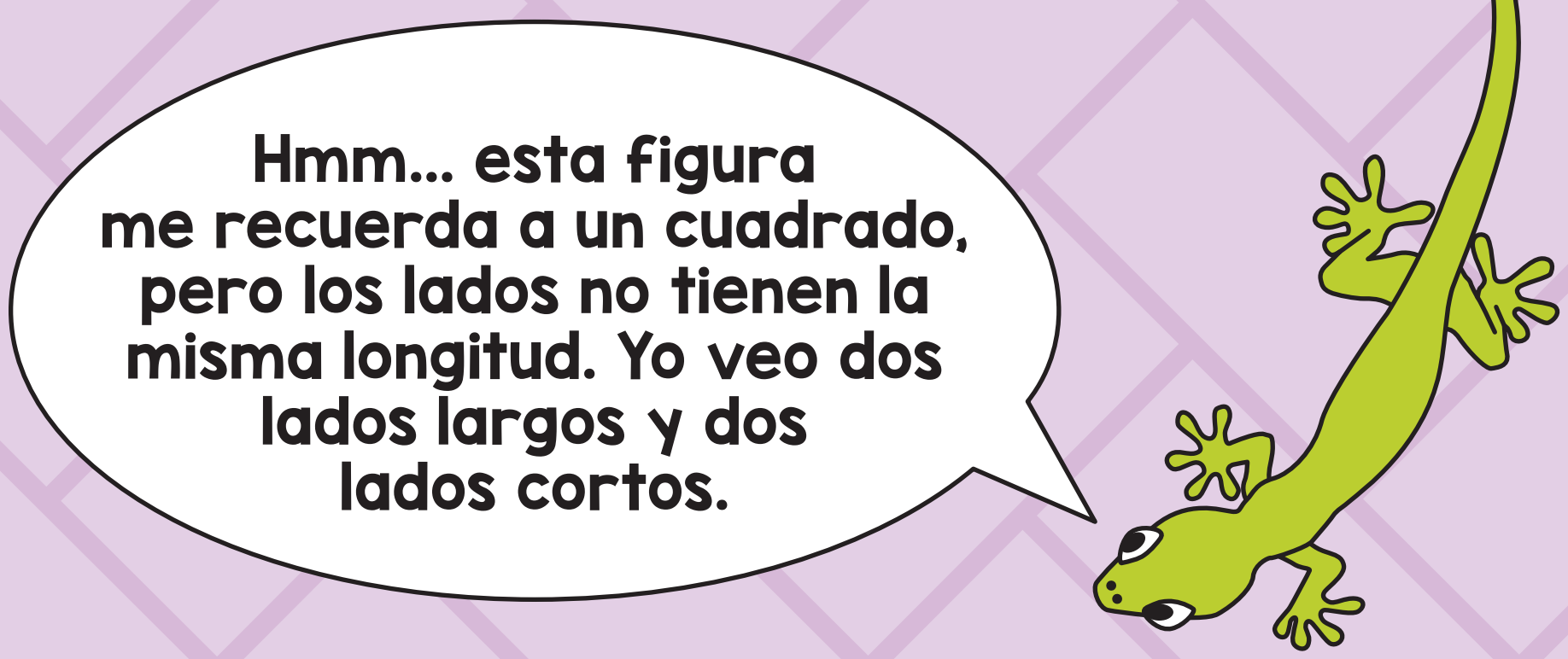

y 4 esquinas.

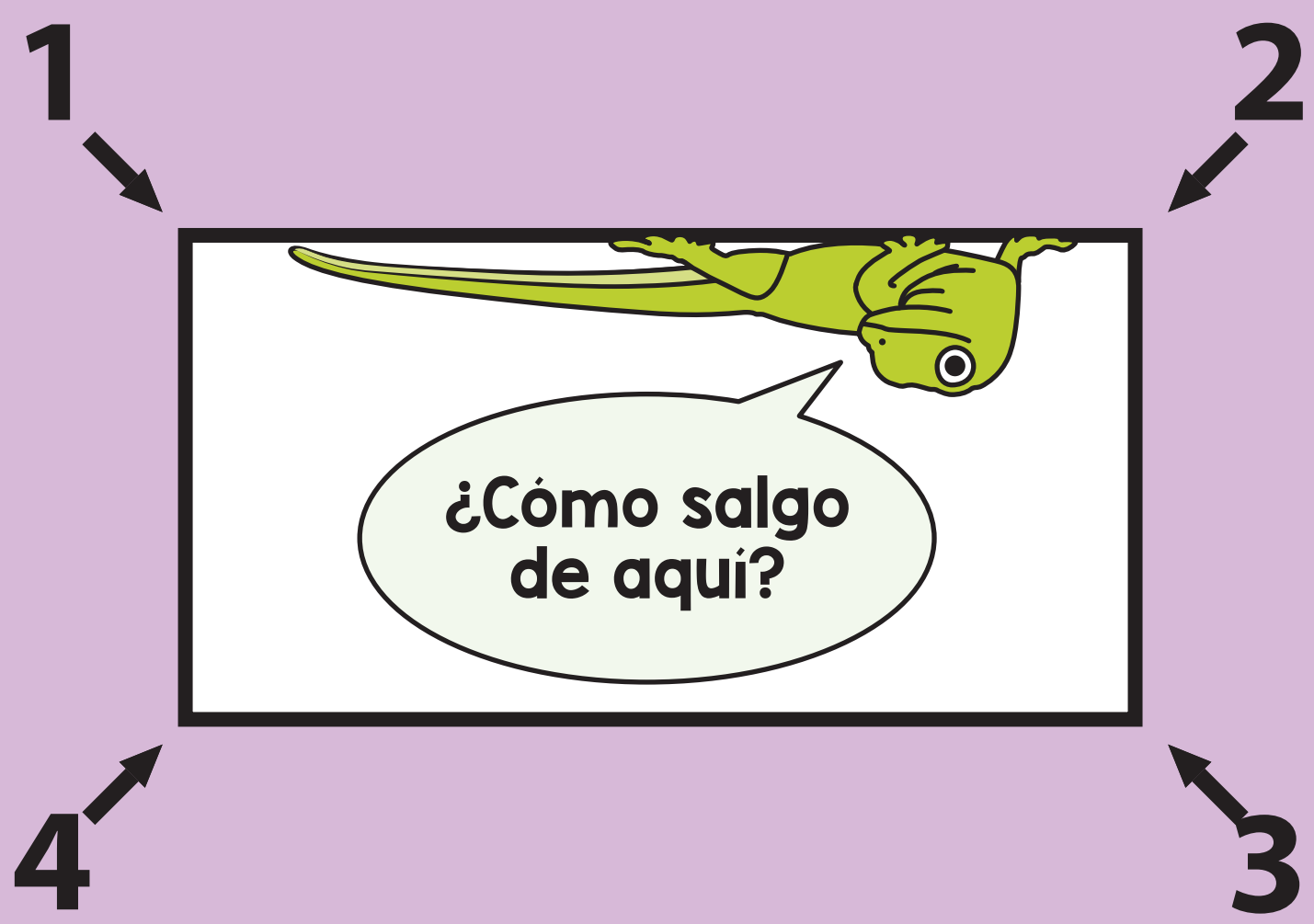

Esta puerta tiene la forma de un rectángulo.

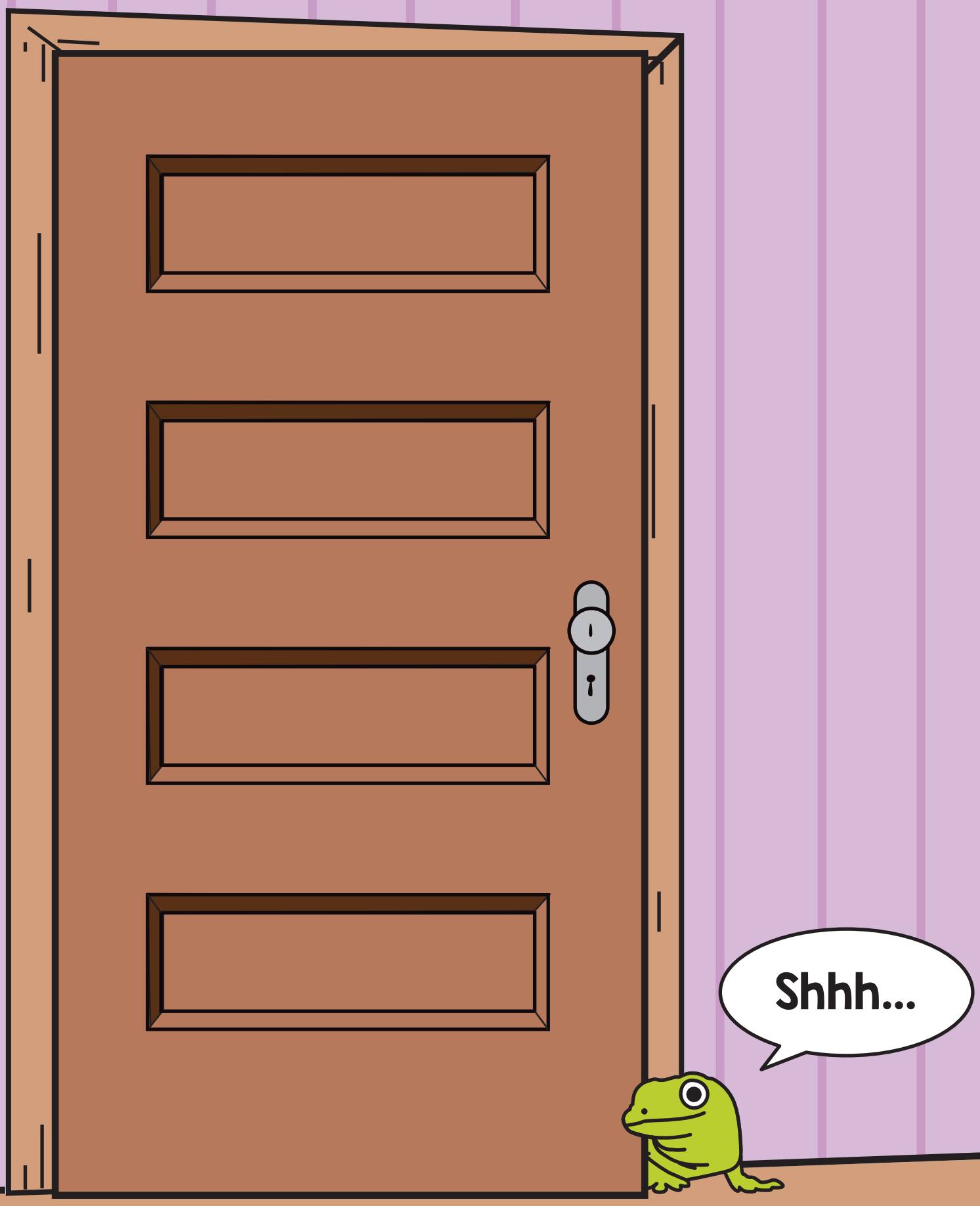

Esta alfombra tiene la forma de un rectángulo.

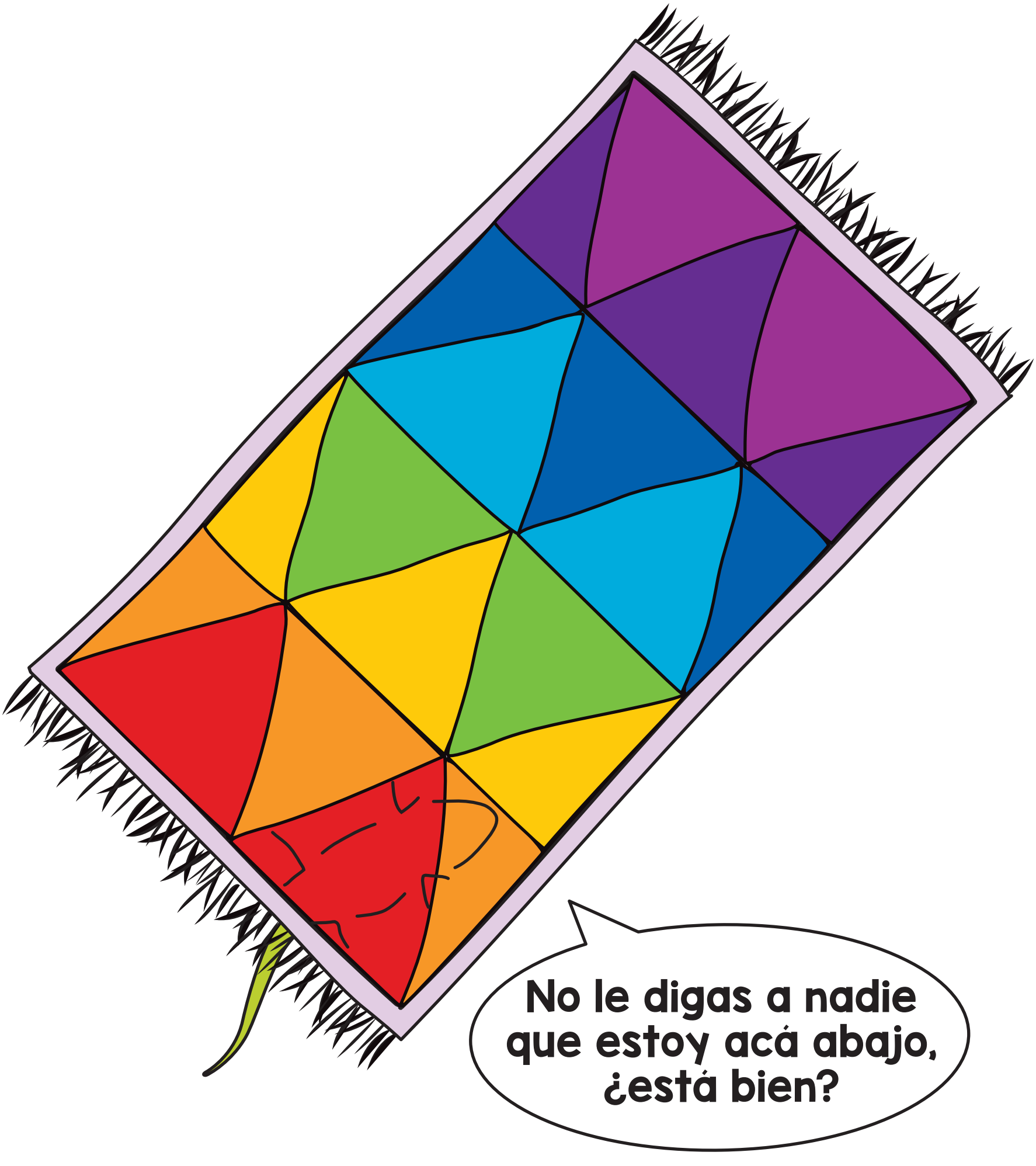

Este billete de dólar tiene la forma de un rectángulo.

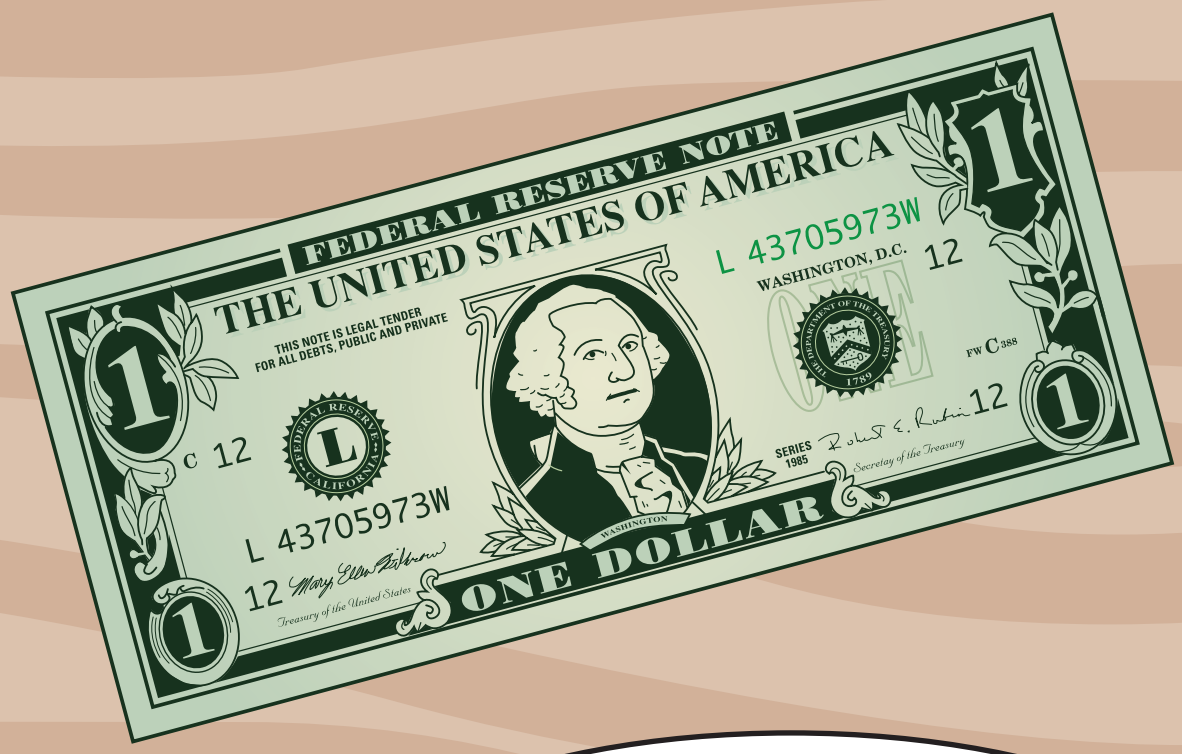

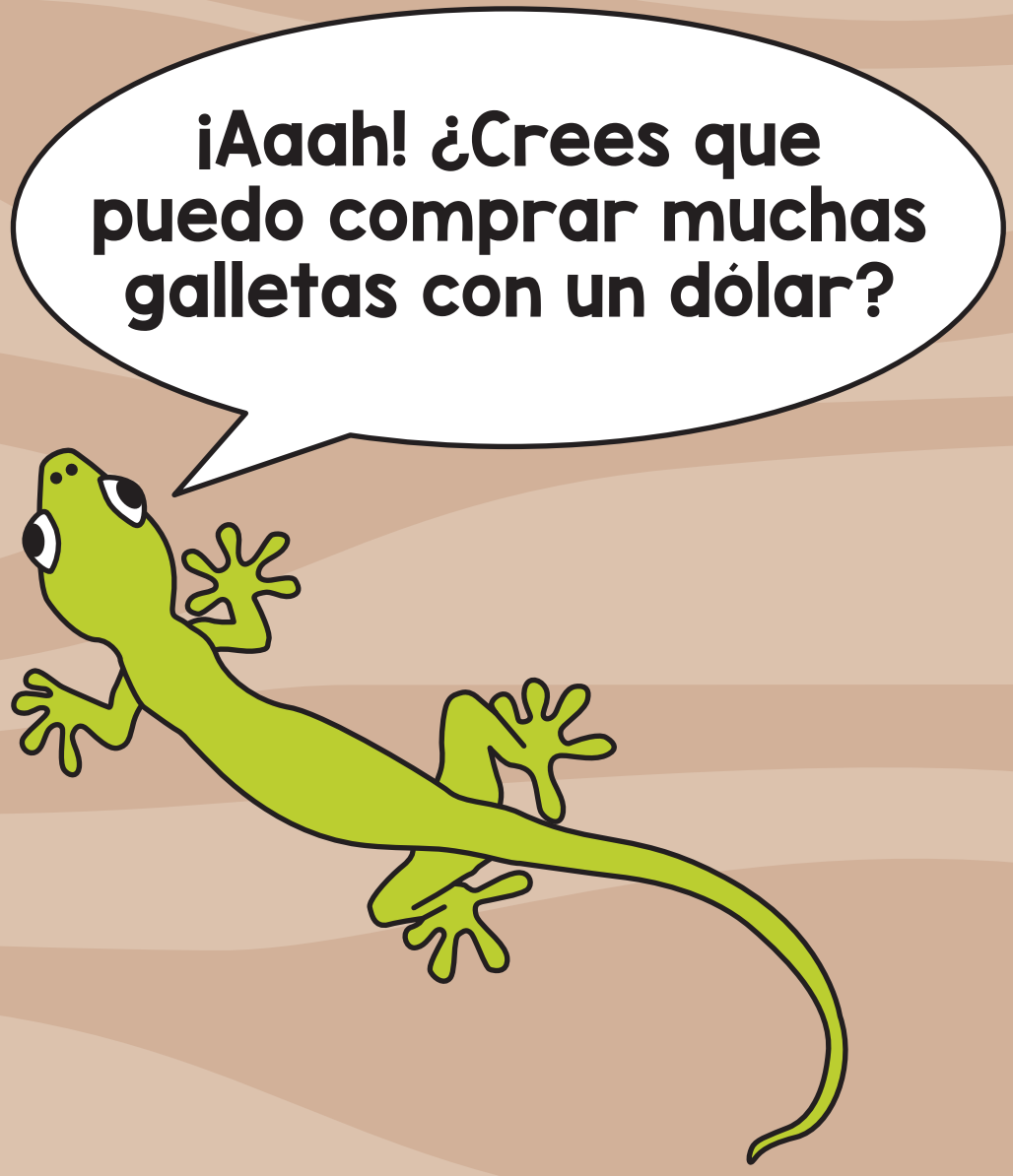

Los rectángulos pueden ser grandes.

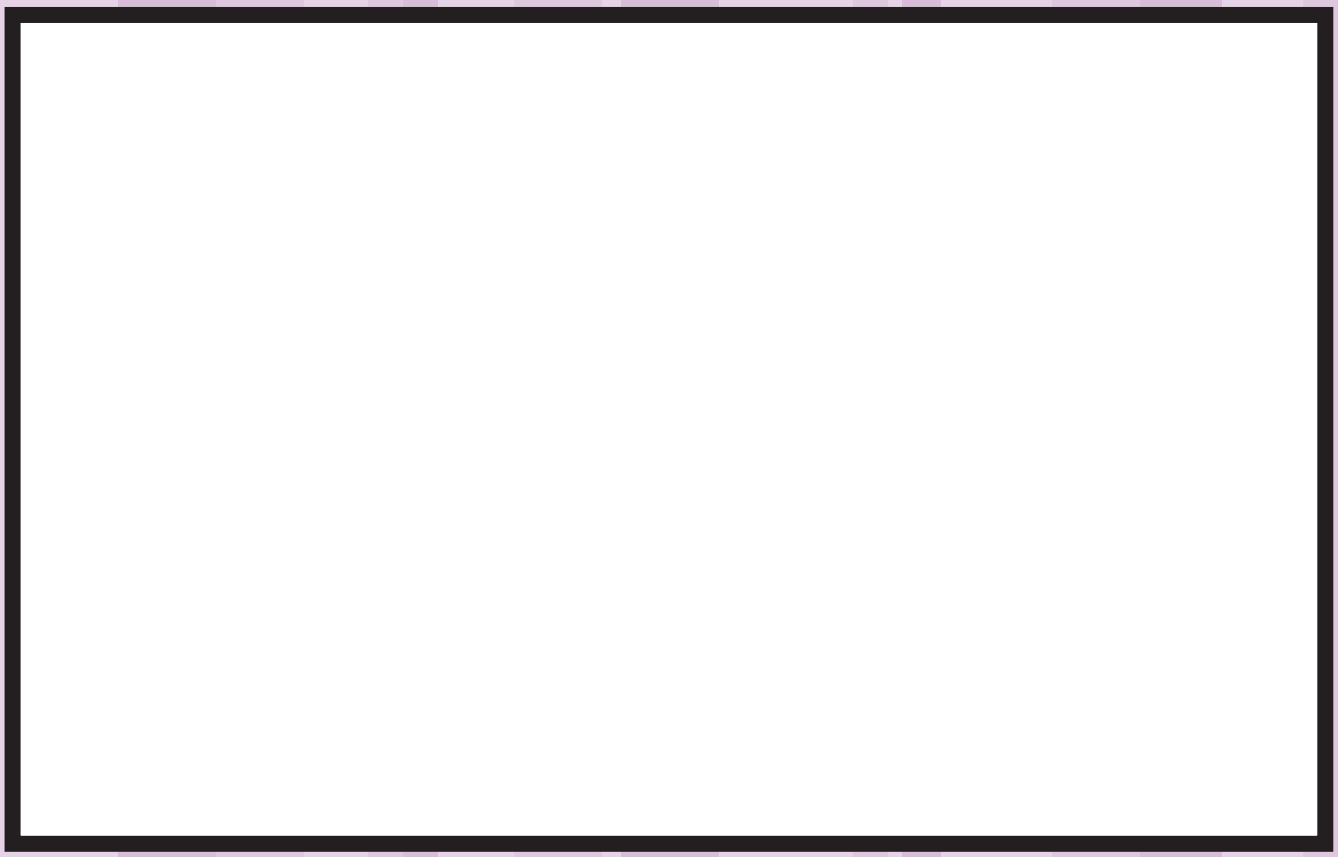

Los rectángulos pueden ser pequeños.

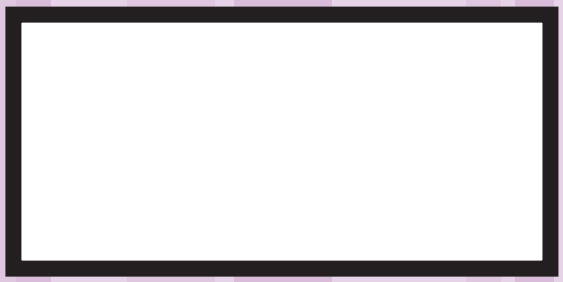

Los rectángulos pueden ser de cualquier color.

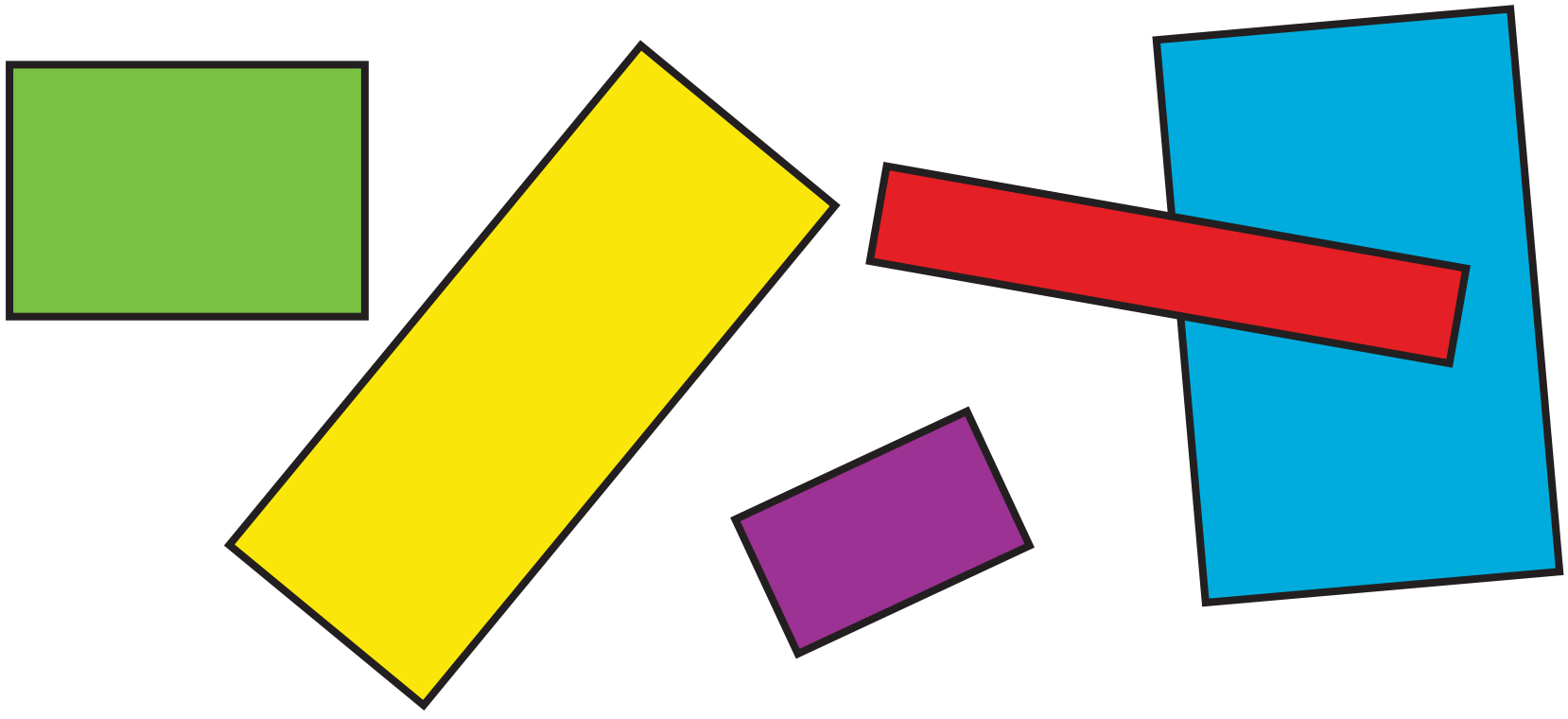

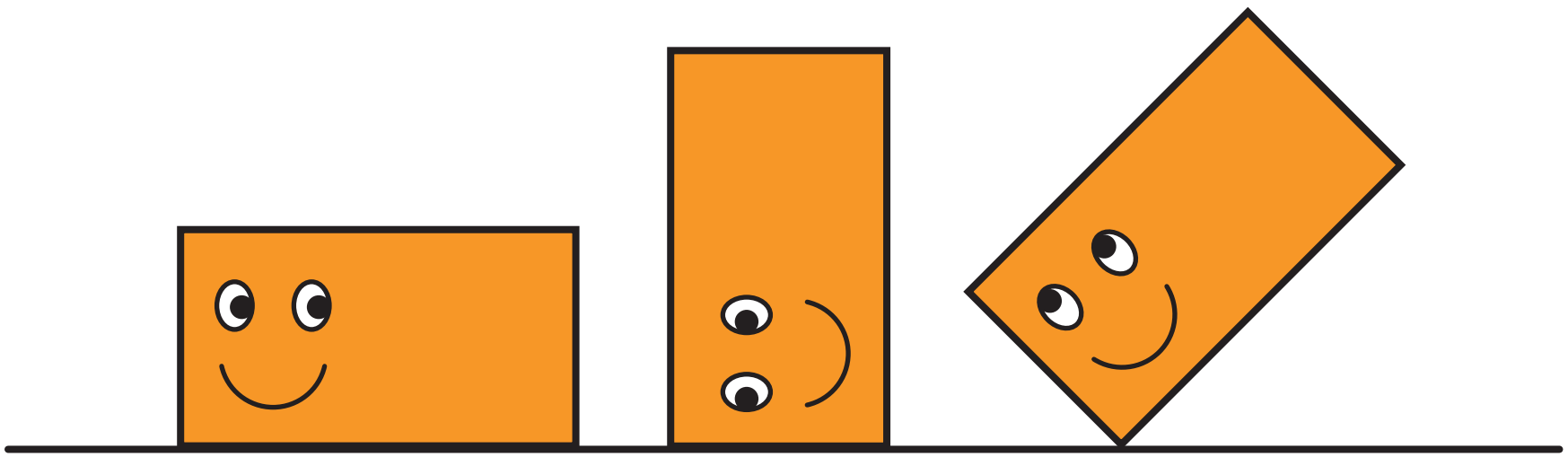

Un rectángulo se puede sentar en su lado largo o en su lado corto. Hasta se puede sentar en una de sus esquinas.

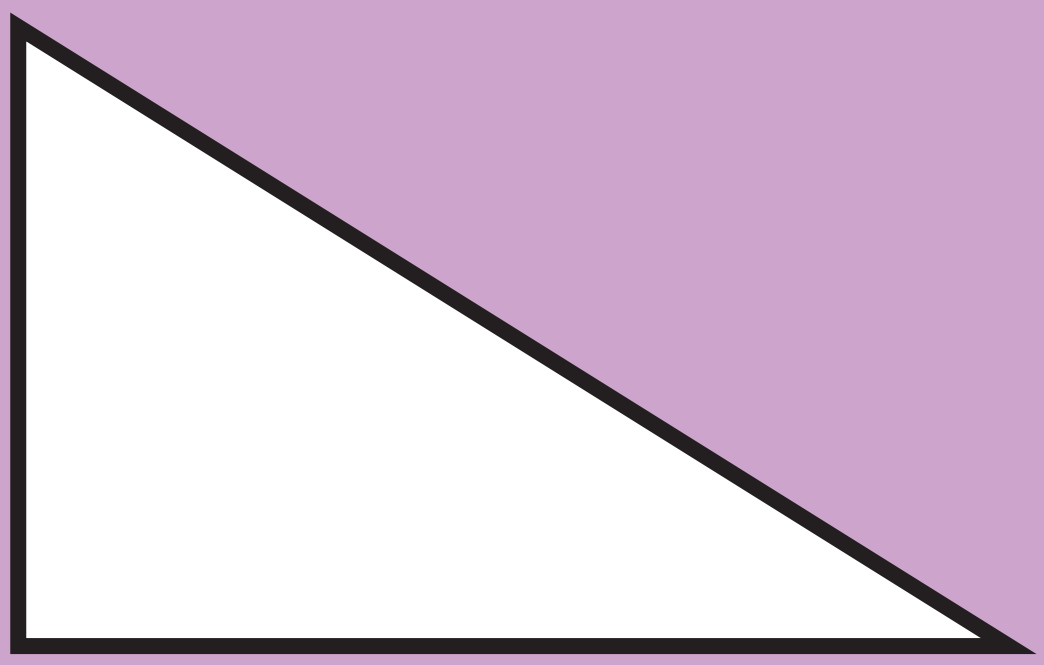

¿Es este un rectángulo?
¿Cómo lo sabes?

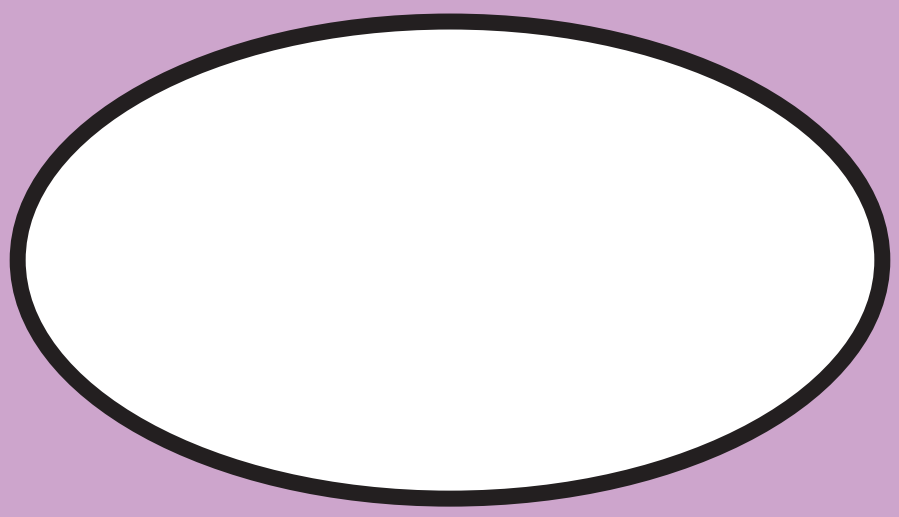

¿Es este un rectángulo?
¿Cómo lo sabes?

¿Dónde están los rectángulos?

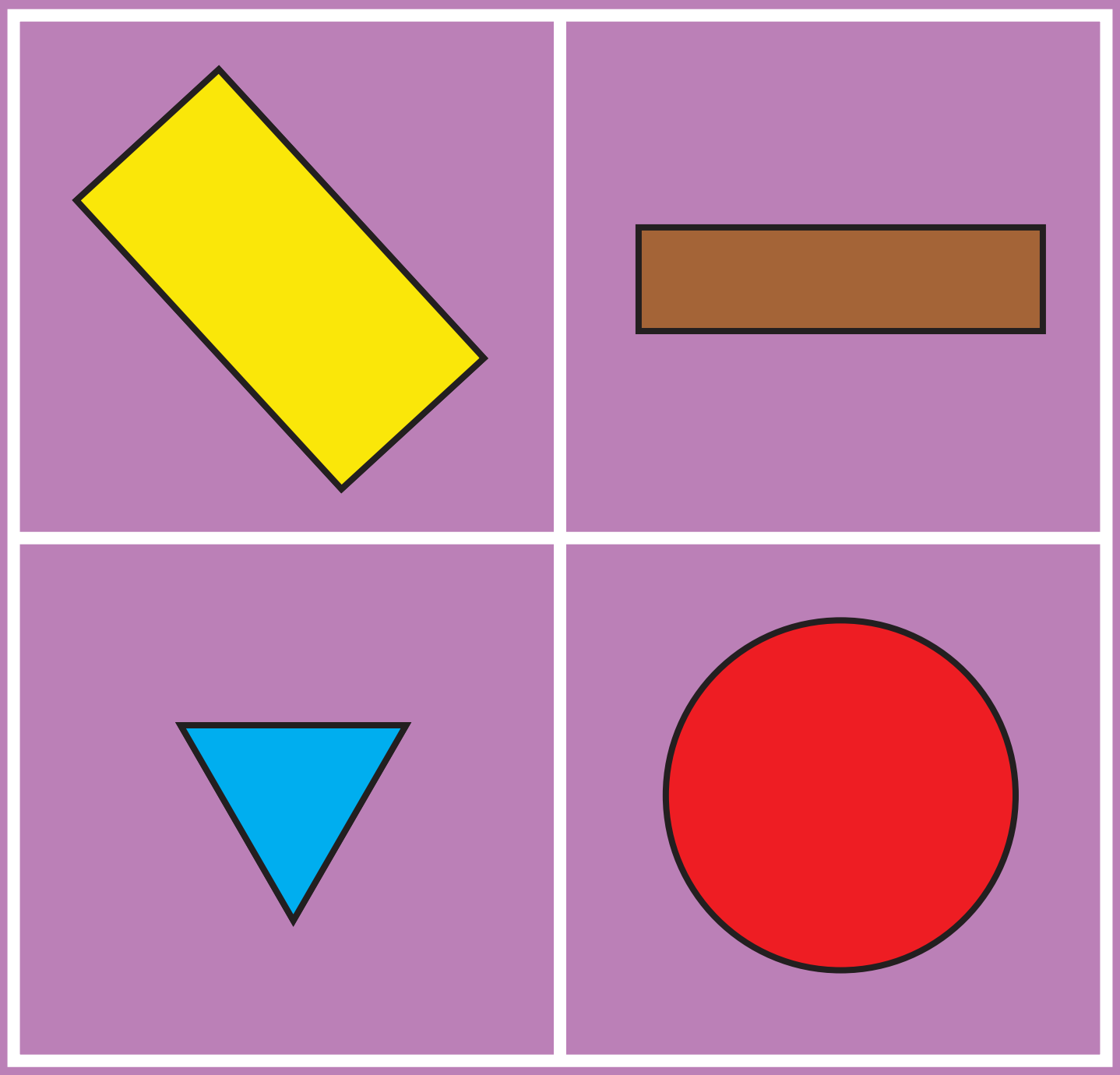

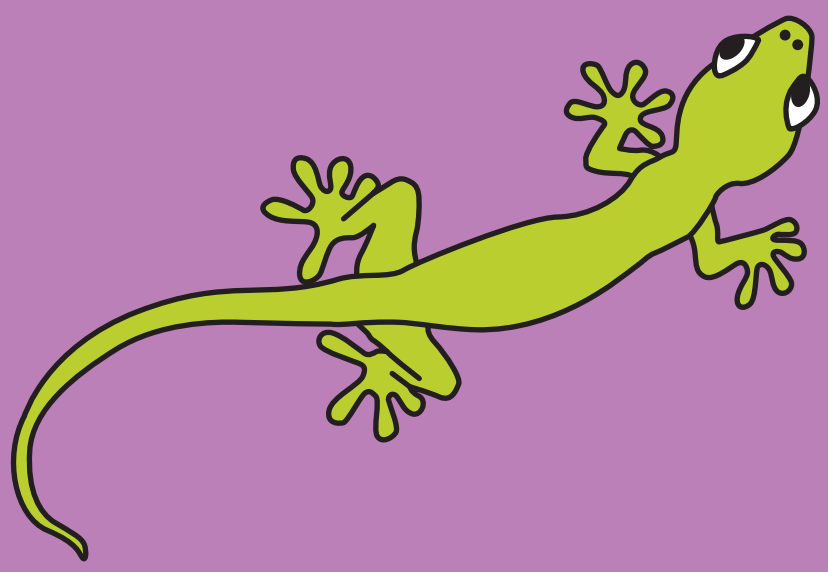

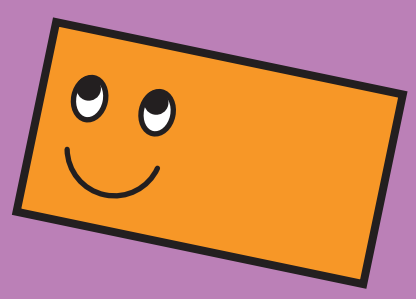

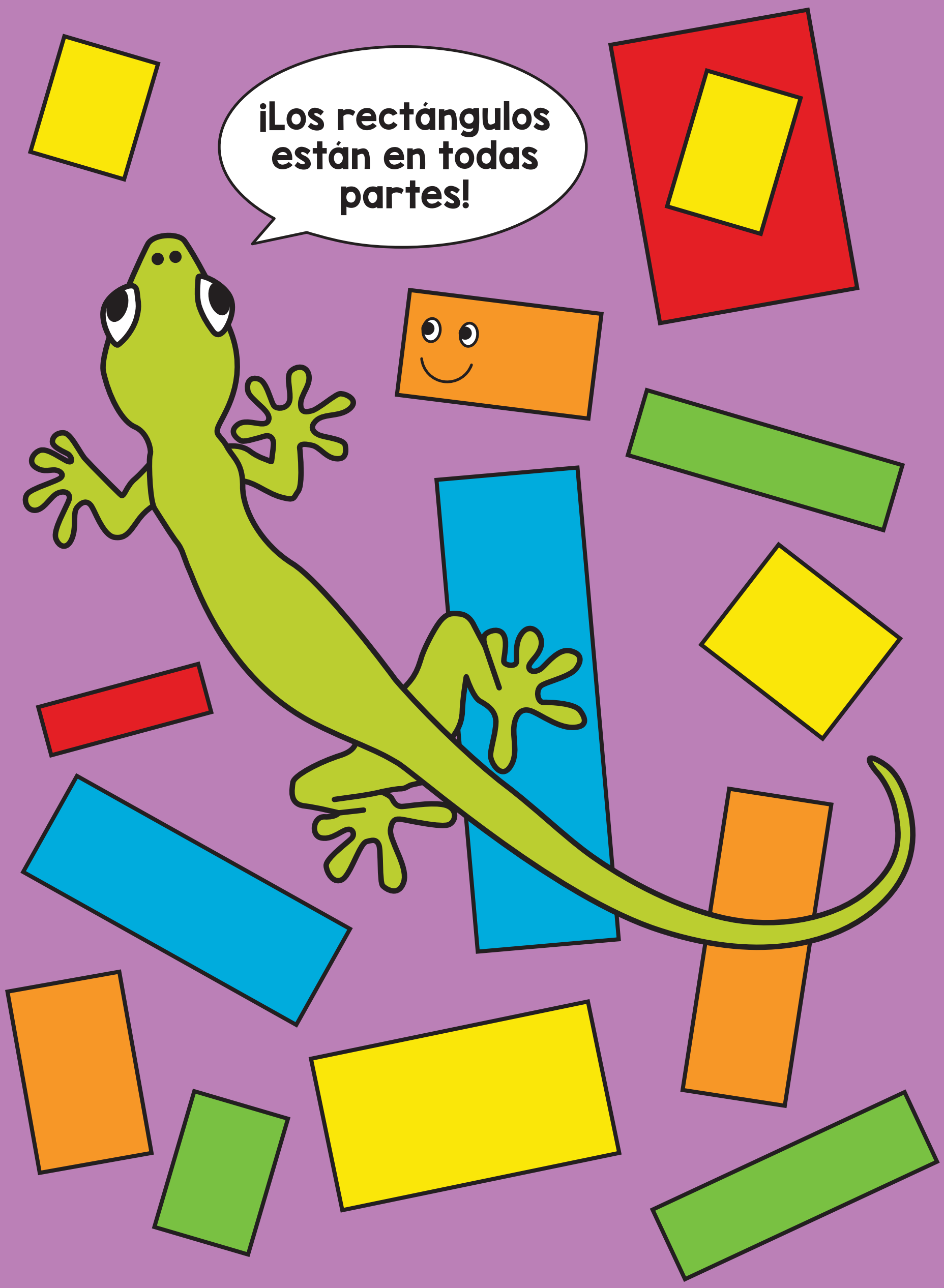
¡Los rectángulos están en todas partes!

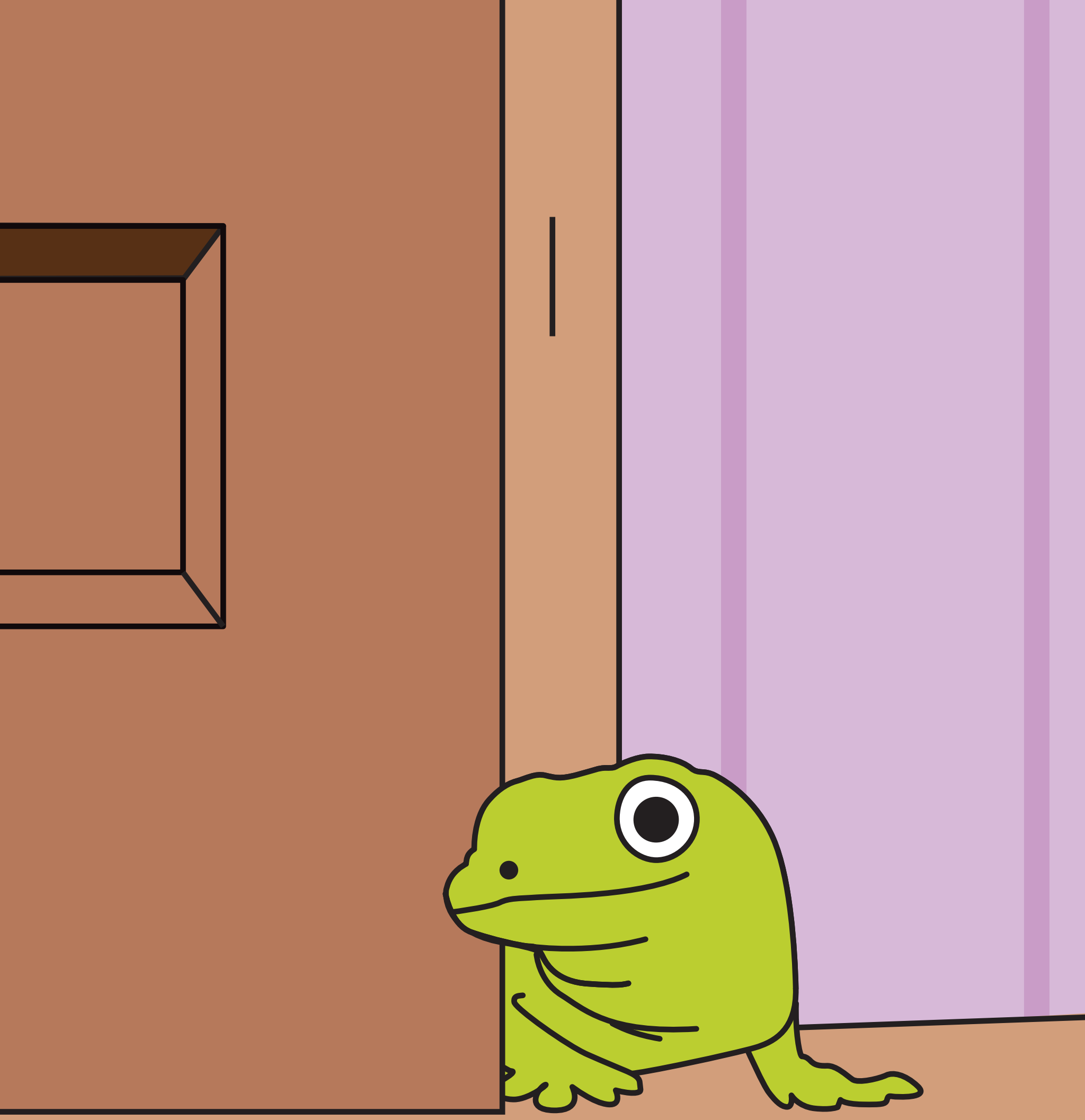

Published by
The MATH LEARNING CENTER
Salem, Oregon